PREFEITURA MUNICIPAL DE BOM JESUS DO ITABAPOANA-RJ

SECRETARIA MUNICIPAL DE EDUCAÇÃO, ESPORTE E LAZER

SEMEEL

A mudança está em nossas mãos

Atividades Orientadoras

5º ano

Ensino Fundamental

PORTAL SEMEEL
A mudança está em nossas mãos

PREFEITURA MUNICIPAL BOM JESUS DO ITABAPOANA | SECRETARIA MUNICIPAL DE EDUCAÇÃO, ESPORTE E LAZER

UNIDADE ESCOLAR:

PROFESSOR(A)

ANO DE ESCOLARIDADE: 5º ano

DATA: 1ª semana 06 a 10/02

NOME:

HOJE É? SEGUNDA TERÇA QUARTA QUINTA SEXTA

CÓDIGO BNCC: EF15LP02 / EF35LP03 / EF35LP05

LÍNGUA PORTUGUESA

Toda criança quer

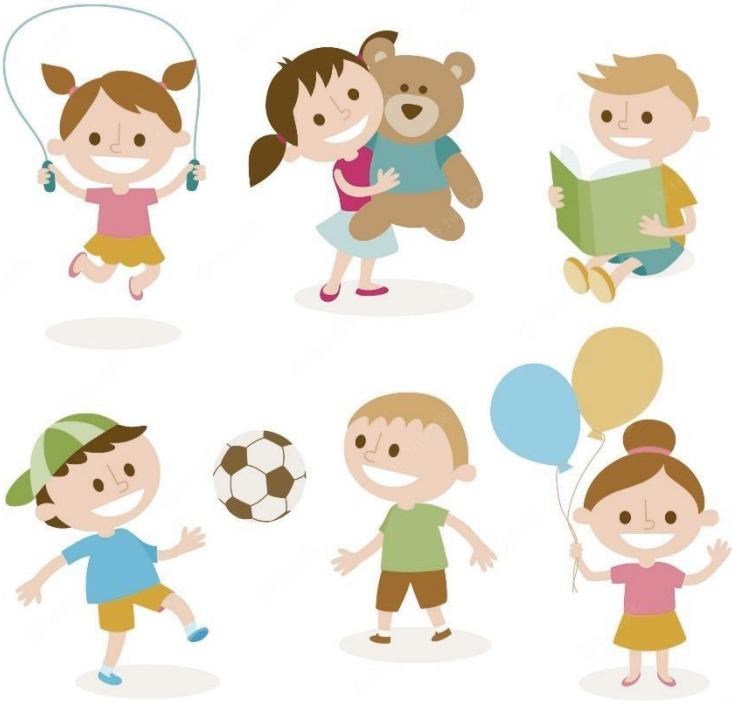

Toda criança quer
Toda criança quer crescer
Toda criança quer ser um adulto

E todo adulto quer
E todo adulto quer crescer
Para vencer e ter acesso ao mundo

E todo mundo quer
E todo mundo quer saber
De onde vem
Pra onde vai
Como é que entra
Como é que sai
Por que é que sobe
Por que é que cai
Pois todo mundo quer...

Sandra Peres e Paulo Tatit. Pé com pé. São Paulo: MDC, 2006. 2CDs. Faixa 9.

Acesse https://www.youtube.com/watch?v=MBm1jsvc2kg para ouvir a música.

1- Você sabia que ler é uma coisa muito importante? A leitura nos leva a muitas descobertas e é uma forma incrível de nos comunicarmos com o mundo.

a) Lendo o texto acima, você sabe dizer que tipo de texto é esse? _____

_____

b)

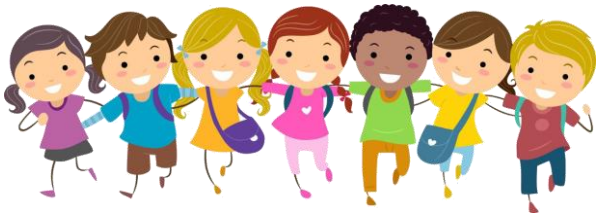

De acordo com o texto, o que toda criança quer?

( ) Ser jogador de futebol.
( ) Dirigir automóvel.
( ) Ir sozinha às festas.
( ) O desejo de crescer.

c)

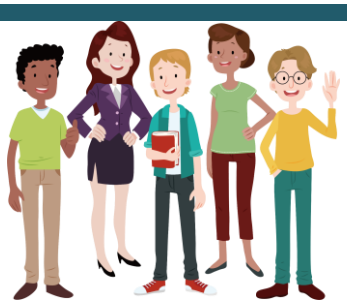

De acordo com o texto, o que todo adulto quer?

( ) Voltar a ser criança.
( ) Brincar e não ter responsabilidade.
( ) Vencer e ter acesso ao mundo.
( ) Morar sozinho.

d) De acordo com o que você pensa, o que é “vencer e ter acesso ao mundo”? _____

_____

_____

e) E você? O que você quer do mundo?_____

_____

2-

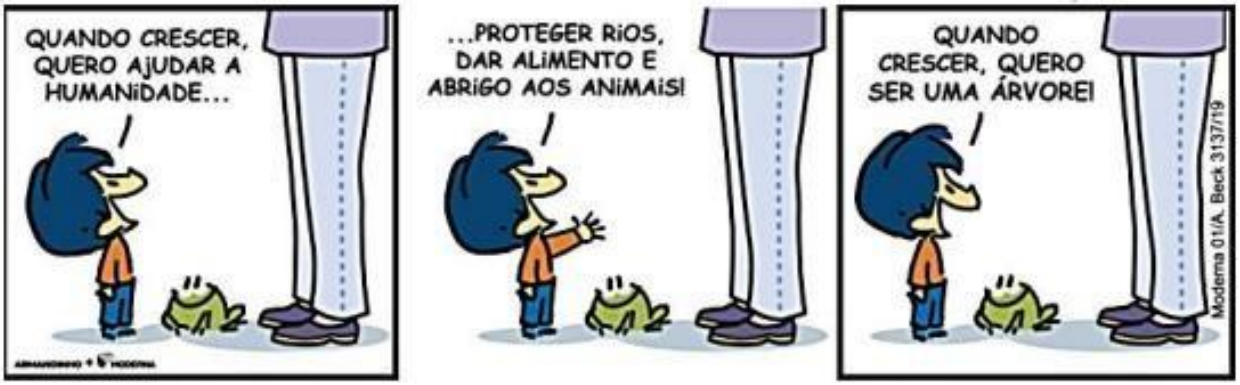

Você já se emocionou com a leitura de uma história? Já torceu por um personagem? Leia a tirinha:

https://redes.moderna.com.br/2019/07/10/armandinho-mais-moderna/

a) Você já conhecia o personagem desta tirinha? Por que será que ele quer ser uma árvore? O que será que ele quis dizer com isso? _____

_____

_____

b) O personagem da tirinha acima se chama **“Armandinho”** e ele é um menino muito curioso. Você se acha uma criança curiosa? _____

_____

c) O que você tem curiosidade em saber? _____

_____

_____

d) E quando você crescer, o que você quer ser? Por quê? _____

_____

_____

_____

_____

PORTAL SEMEEL
A mudança está em nossas mãos

PREFEITURA MUNICIPAL BOM JESUS DO ITABAPOANA | SECRETARIA MUNICIPAL DE EDUCAÇÃO, ESPORTE E LAZER

UNIDADE ESCOLAR:

PROFESSOR(A)

ANO DE ESCOLARIDADE: 5º ano

DATA: 1ª semana 06 a 10/02

NOME:

HOJE É? SEGUNDA TERÇA QUARTA QUINTA SEXTA

CÓDIGO BNCC: EF05MA01.RJ/EF05MA07/EF05MA08

MATEMÁTICA

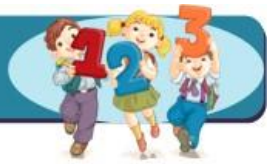

1-

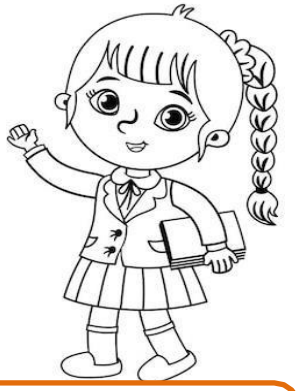

Mariana estuda na Escola Municipal Ottília Vieira Campos, no período da manhã. O horário das aulas, nesse período, tem início às 7h e termina às 11h e 30min. Entre as 10h da manhã até as 10h e 30min., há um intervalo para recreio. Quantas horas de aula Mariana tem, por dia, em sua escola?

( ) 4h

( ) 4h e 30min.

( ) 5h

( ) 5h e 30min.

2-

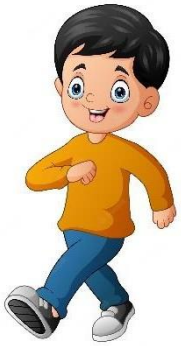

Leia com atenção para resolver os problemas apresentados abaixo.

Júlio nasceu pesando 3,5kg e medindo 50cm. Quando completou 1 ano de idade, Júlio pesava 12 kg e media 70cm. Hoje, com 25 anos de idade, Júlio pesa 65kg e mede 1,70m.

a- Quantos quilos Júlio ganhou do dia de seu nascimento até completar um aninho?

( ) 7kg

( ) 7,5kg

( ) 8,5kg

( ) 9kg

b- Considerando a altura atual de Júlio, responda: Quanto ele cresceu desde o dia de seu nascimento?

( ) Júlio cresceu 1,20m.

( ) Júlio cresceu 1,50m.

( ) Júlio cresceu 1,10m.

( ) Júlio cresceu 1,00m.

3-

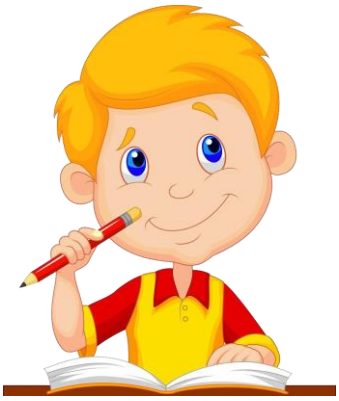

A escrita correta do número **8.967** é:

( ) oito mil, novecentos e setenta e sete.

( ) oitocentos mil, novecentos e sessenta e sete.

( ) oito mil, novecentos e sessenta e sete.

( ) oito e nove mil e sessenta e sete.

4-

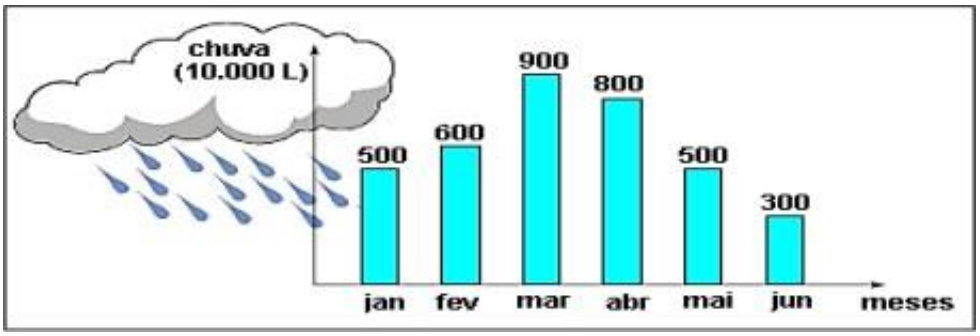

O gráfico abaixo mostra a quantidade de chuva em uma determinada cidade nos meses de **janeiro a junho**.

Observando o gráfico, podemos afirmar que:

( ) Janeiro foi o mês com a menor quantidade de chuva.

( ) Em fevereiro choveu mais do que em abril.

( ) A diferença entre a quantidade de chuva dos meses de março e de junho foi de 500 litros.

( ) O mês de março foi o mês em que mais choveu.

5- Pablo tem 122 figurinhas, Diego tem o dobro de Pablo e Breno tem a metade da soma de Pablo e Diego. Quantas figurinhas eles têm no total juntos?

( ) 488 figurinhas

( ) 549 figurinhas

( ) 244 figurinhas

( ) 368 figurinhas

6- Ao entrar no clube, Joaquim olhou no relógio e marcava 8h e 15min. Sabendo que Joaquim permaneceu no clube por 2h e 15min, marque o relógio que indica o horário de sua saída.

(A)

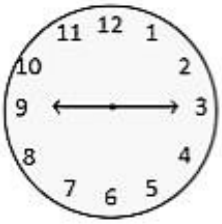

(B)

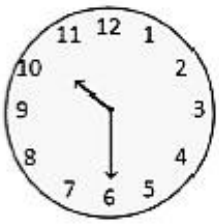

(C)

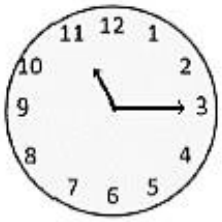

(D)

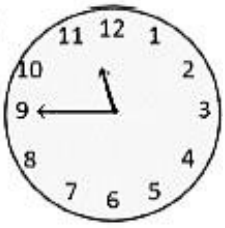

PORTAL SEMEEL
A mudança está em nossas mãos

PREFEITURA MUNICIPAL BOM JESUS DO ITABAPOANA | SECRETARIA MUNICIPAL DE EDUCAÇÃO, ESPORTE E LAZER

UNIDADE ESCOLAR:

PROFESSOR(A) | ANO DE ESCOLARIDADE: 5º ano | DATA: 1ª semana 06 a 10/02

NOME:

HOJE É? SEGUNDA TERÇA QUARTA QUINTA SEXTA

CÓDIGO BNCC: EF15LP02 / EF35LP03 / EF35LP05

LÍNGUA PORTUGUESA

1- Agora que chegou ao 5º ano, escreva sobre você. É só completar as informações.

EXTRA! EXTRA!

Eu,_____, acabo de chegar ao 5º ano do ensino fundamental. Tenho_____anos.

Sou filho de_____(nome da mãe) e_____(nome do pai). A disciplina de que mais gosto é_____, minha brincadeira preferida é _____

_____, meu melhor amigo se chama _____.

2- Complete com informações sobre você:

✓ Minhas qualidades:

_____
_____
_____
_____

✓ Meus defeitos:

_____
_____
_____
_____

Rapidinha

✓ O que mais gosto de fazer na escola é:

_____
_____

✓ Cor preferida: _____

✓ Programa de televisão preferido:

_____
_____

✓ Time de futebol: _____

✓ Comida que mais gosta:

_____

3-

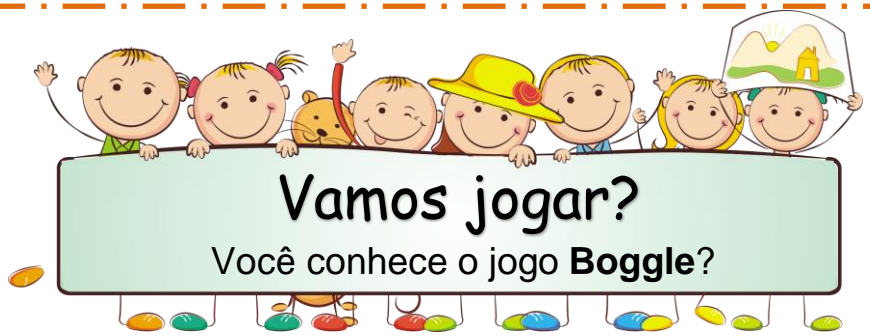

Como será o seu ano?

Todo ano é um recomeço! É vida nova! Este ano você cursará o 5º ano. Está mais maduro, mais confiante, mais estudioso e fará, em poucas linhas, uma previsão de seu ano em relação aos estudos.

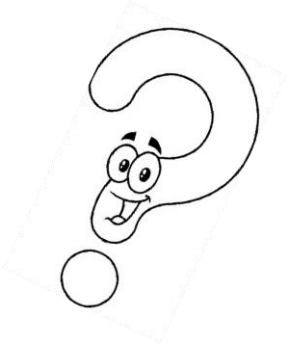

Boggle é um jogo no qual você observa as letras fornecidas e forma palavras com elas, seguindo as regras:

a) As palavras formadas têm que ter, no mínimo, quatro letras.

b) Não pode formar nomes próprios.

c) As palavras não podem estar no plural.

d) Não pode repetir nenhuma letra.

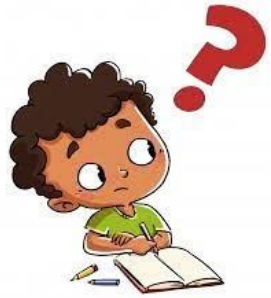

➢ Então vamos começar? Forme o maior número de palavras que conseguir com as letras abaixo:

C	F	O	B
D	A	R	I
G	U	M	V
L	E	P	S

PORTAL SEMEEL
A mudança está em nossas mãos

PREFEITURA MUNICIPAL BOM JESUS DO ITABAPOANA | SECRETARIA MUNICIPAL DE EDUCAÇÃO, ESPORTE E LAZER

UNIDADE ESCOLAR:

PROFESSOR(A)

ANO DE ESCOLARIDADE: 5º ano

DATA: 1ª semana 06 a 10/02

NOME:

HOJE É? SEGUNDA TERÇA QUARTA QUINTA SEXTA

CÓDIGO BNCC: EF05MA01.RJ/EF05MA07/EF05MA08

MATEMÁTICA

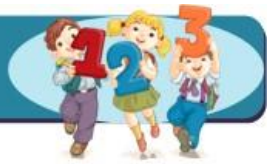

1-

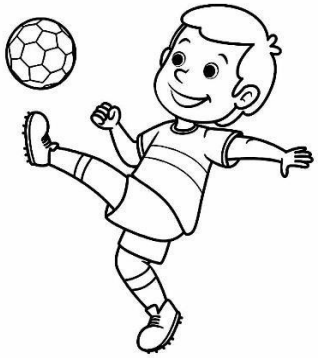

A tabela abaixo mostra os pontos de um campeonato de futebol.

TIME	A	B	C	D	E	F
Pontos	10	7	5	8	4	9

A classificação dos times em ordem do 1º ao 6º lugar é:

( ) A, C, D, B, E, F

( ) B, D, A, C, E, F

( ) E, A, B, D, C, F

( ) A, F, D, B, C, E

2-

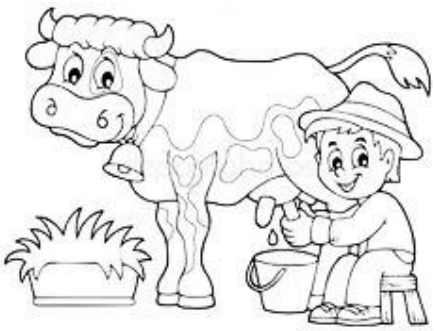

Ciro, Guilherme e Felipe foram à fazenda. Os três juntos retiraram 670 litros de leite. Se Ciro retirou 175 litros e Guilherme 280 litros, quantos litros de leite Felipe retirou?

( ) 215 litros de leite.

( ) 315 litros de leite.

( ) 325 litros de leite.

( ) 125 litros de leite.

3- Em uma loja foram embalados **6.815** brinquedos para serem doados. Como decompor esse número?

( ) 6 unidades de milhar, 8 centenas, 1 dezena e 5 unidades.

( ) 6 centenas de milhar, 8 centenas, 1 dezena e 5 unidades.

( ) 6 dezenas de milhar, 8 centenas, 1 dezena e 5 unidades.

( ) 68 centenas e 15 unidades.

4- Observe a sequência de números abaixo e depois responda:

1, 4, 7, 10, 13, 16, 19, 22, 25, 28, 31, 34, 37, ...

O próximo número dessa sequência é o:

( ) 38 ( ) 41 ( ) 39 ( ) 40

5-

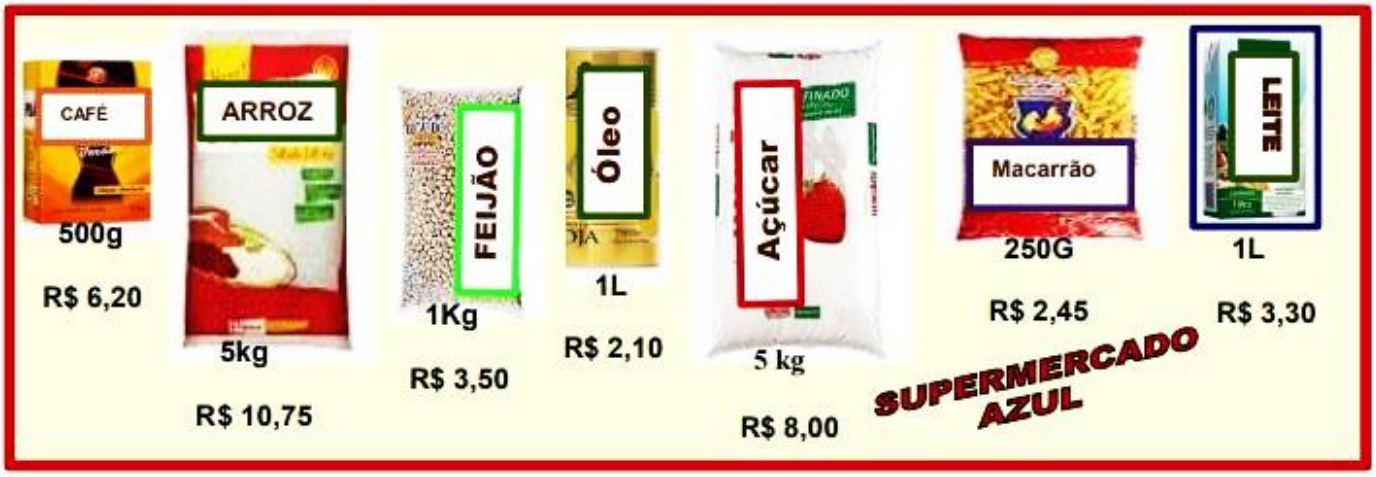

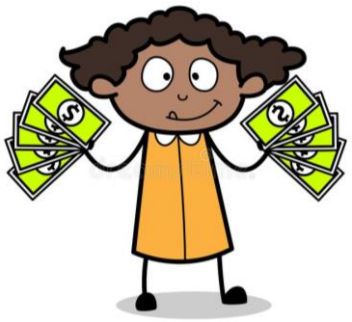

Renata foi ao Supermercado Azul e comprou 4 caixas com 500g de café; 3 litros de leite; 4 pacotes com 250g de macarrão; 8 latas com 1litro de óleo; 4 pacotes com 1kg de feijão; 4 pacotes com 5kg de arroz e 2 pacotes com 5kg de açúcar.

Quantos reais, Renata pagou por sua compra?

( ) R$ 133,50

( ) R$ 118,30

( ) R$ 134,30

( ) R$ 311,60

6- Renata tinha o saldo de **R$ 370,40** em sua conta bancária, antes de fazer essa compra no Supermercado Azul. Após pagar o Supermercado Azul, quanto restou em sua conta bancária?

( ) R$ 234,10

( ) R$ 236,10

( ) R$ 244,10

( ) R$ 136,10

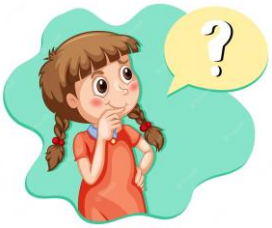

7-

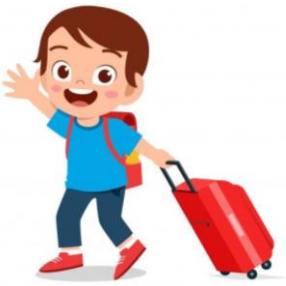

Paulo viaja muito. A última viagem durou 3 semanas. Esse tempo é o mesmo que:

( ) 30 dias

( ) 21 dias

( ) 14 dias

( ) 3 dias

UNIDADE ESCOLAR:

PROFESSOR(A) | ANO DE ESCOLARIDADE: 5º ano | DATA: 1ª semana 06 a 10/02

NOME:

HOJE É? SEGUNDA TERÇA QUARTA QUINTA SEXTA

CÓDIGO BNCC

LÍNGUA PORTUGUESA

Dinâmica para retorno das férias

1. Cada aluno receberá uma peça de quebra-cabeça impressa em folha ofício ou papel canson.

2. Dentro desse espaço, cada aluno fará um desenho que mais lhe agradar, podendo ser o que fez no seu período de férias ou um autorretrato. O desenho deverá ter o nome da criança;

3. Após todos terminarem, a professora questionará o que aquelas peças formam e proporá que, em conjunto, iniciem a montagem desse grande quebra-cabeça.

4. Ao final, a professora conversará com os alunos questionando o que aconteceria se tirássemos uma das peças e os fará concluir que todos os alunos, cada um do seu jeito, são peças importantes para o andamento da aula e da escola.

5. Caso sobrem peças sem desenhar, a professora poderá perguntar aos alunos quais palavras/atitudes são importantes e que não podem faltar no dia a dia da turma (respeito, colaboração...).

6. A professora também deve fazer um desenho, colocando-se como peça fundamental assim como os alunos;

7. O cartaz poderá ficar exposto na sala de aula.

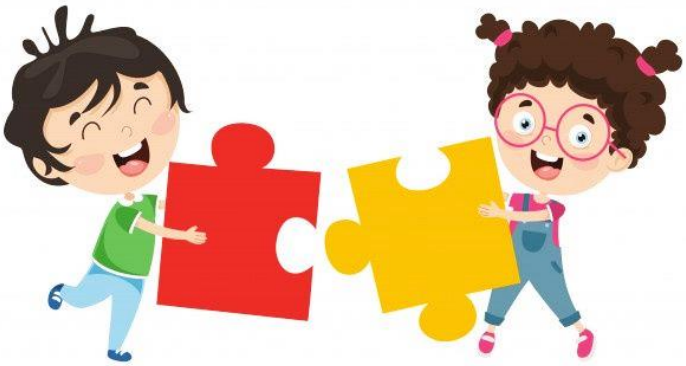

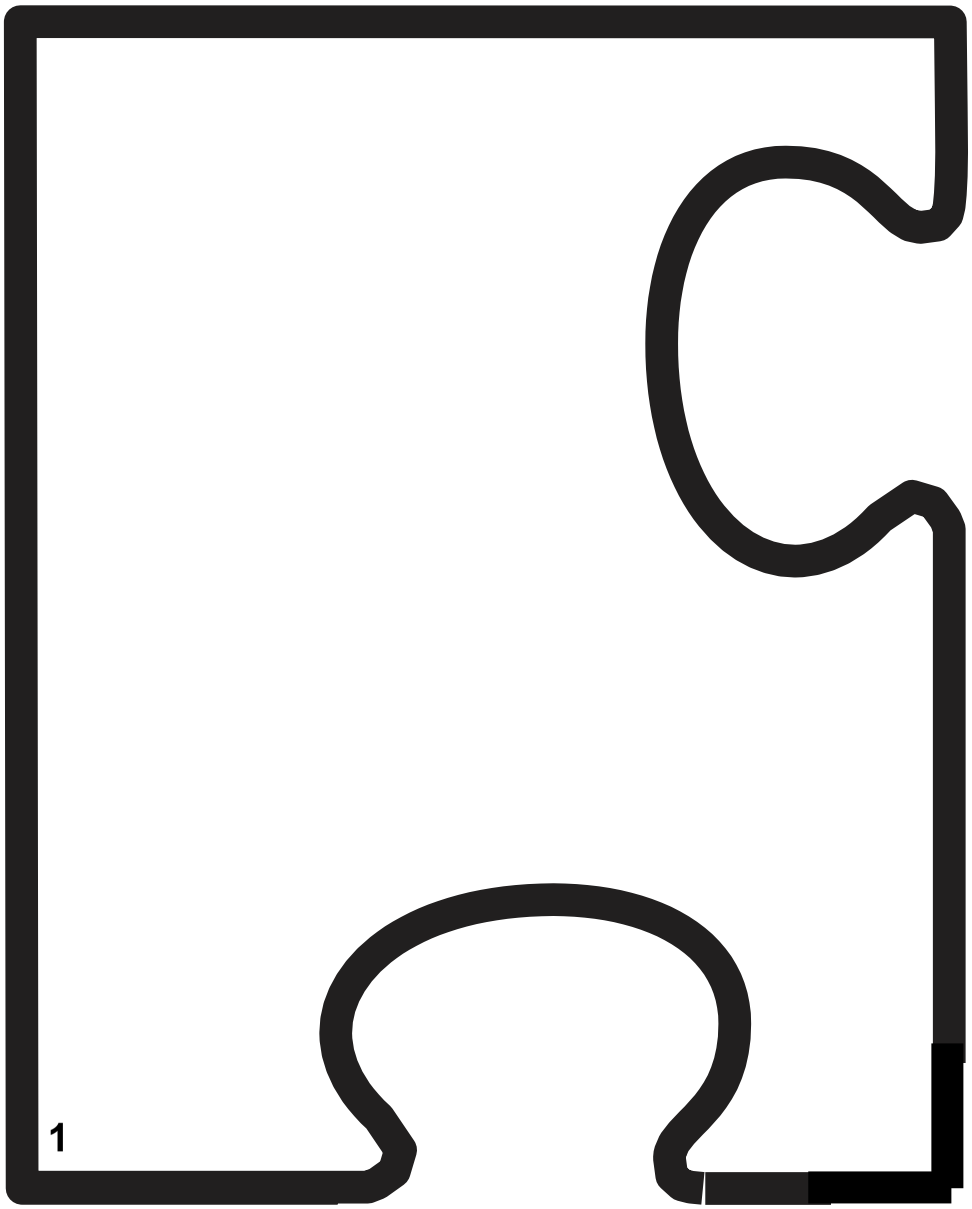
1

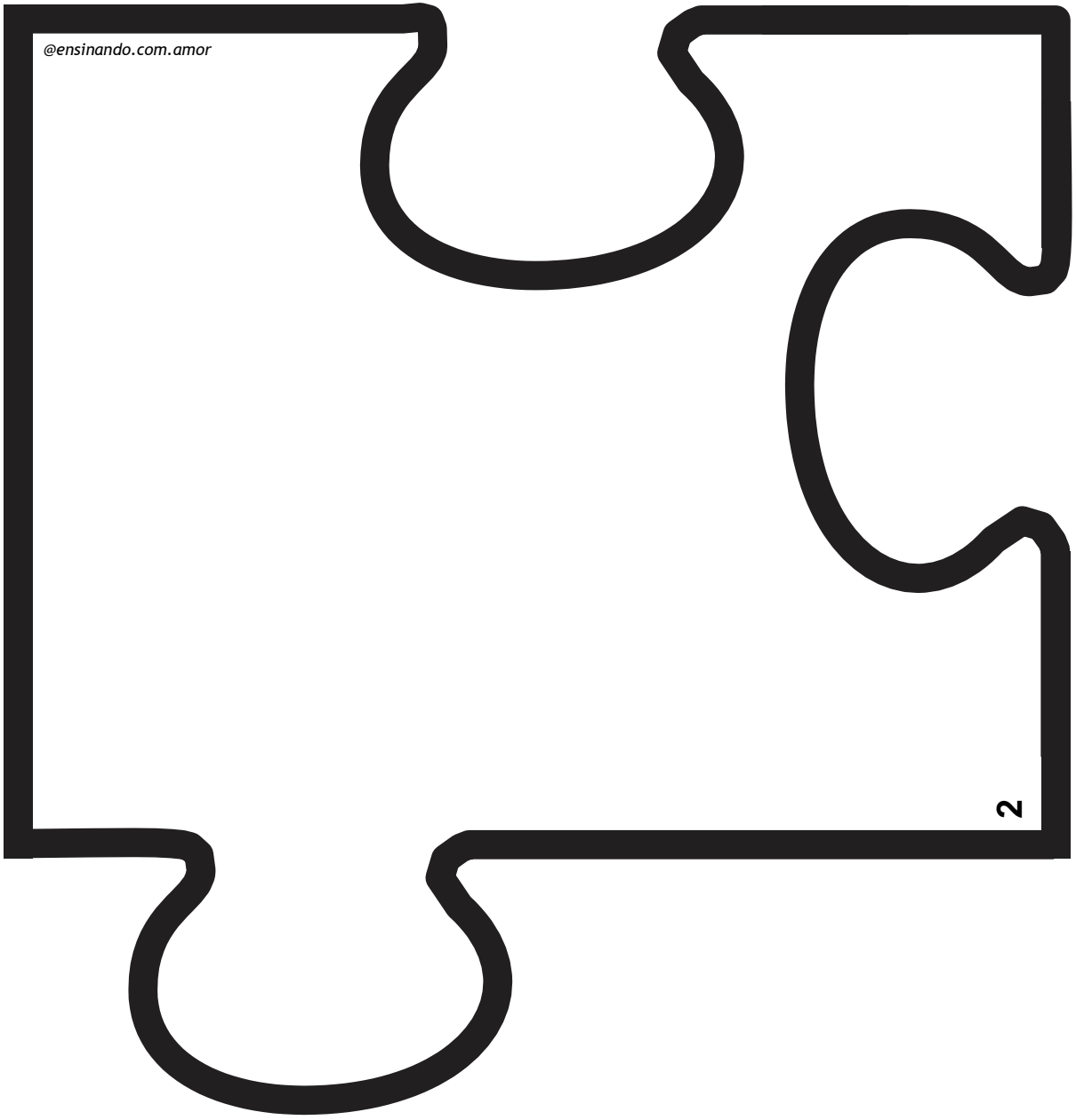
@ensinando.com.amor
2

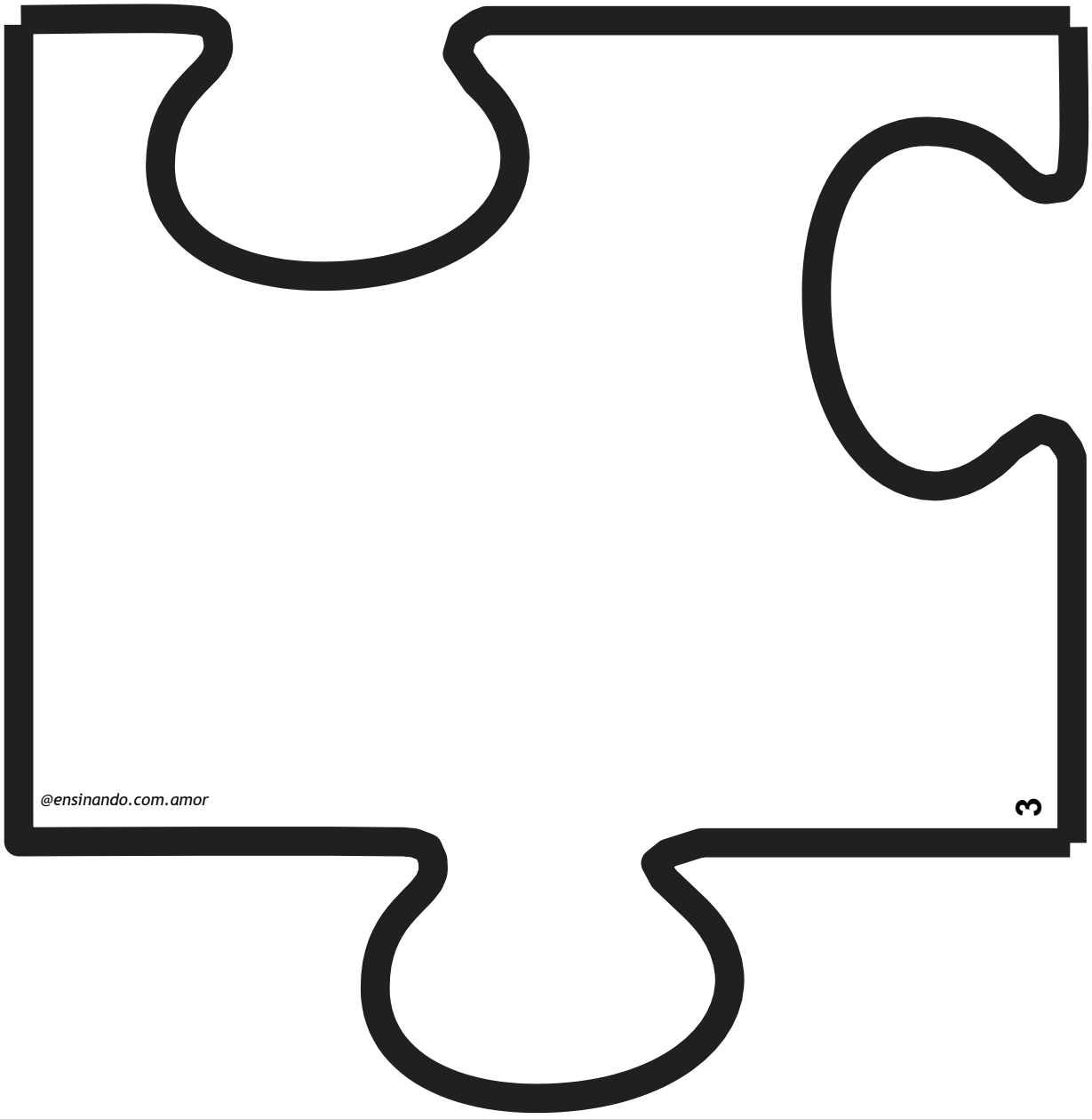
@ensinando.com.amor
3

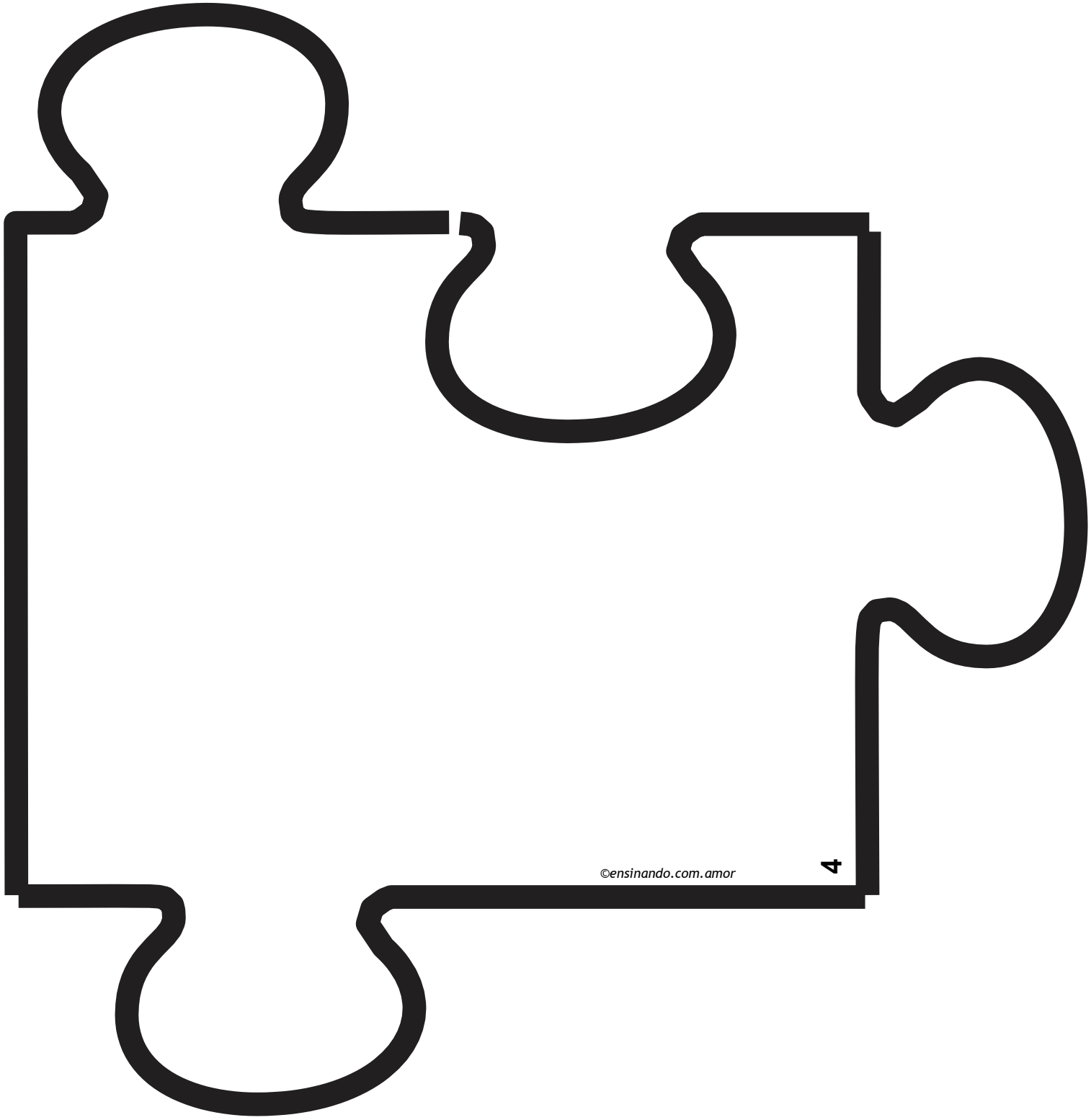
©ensinando.com.amor
4

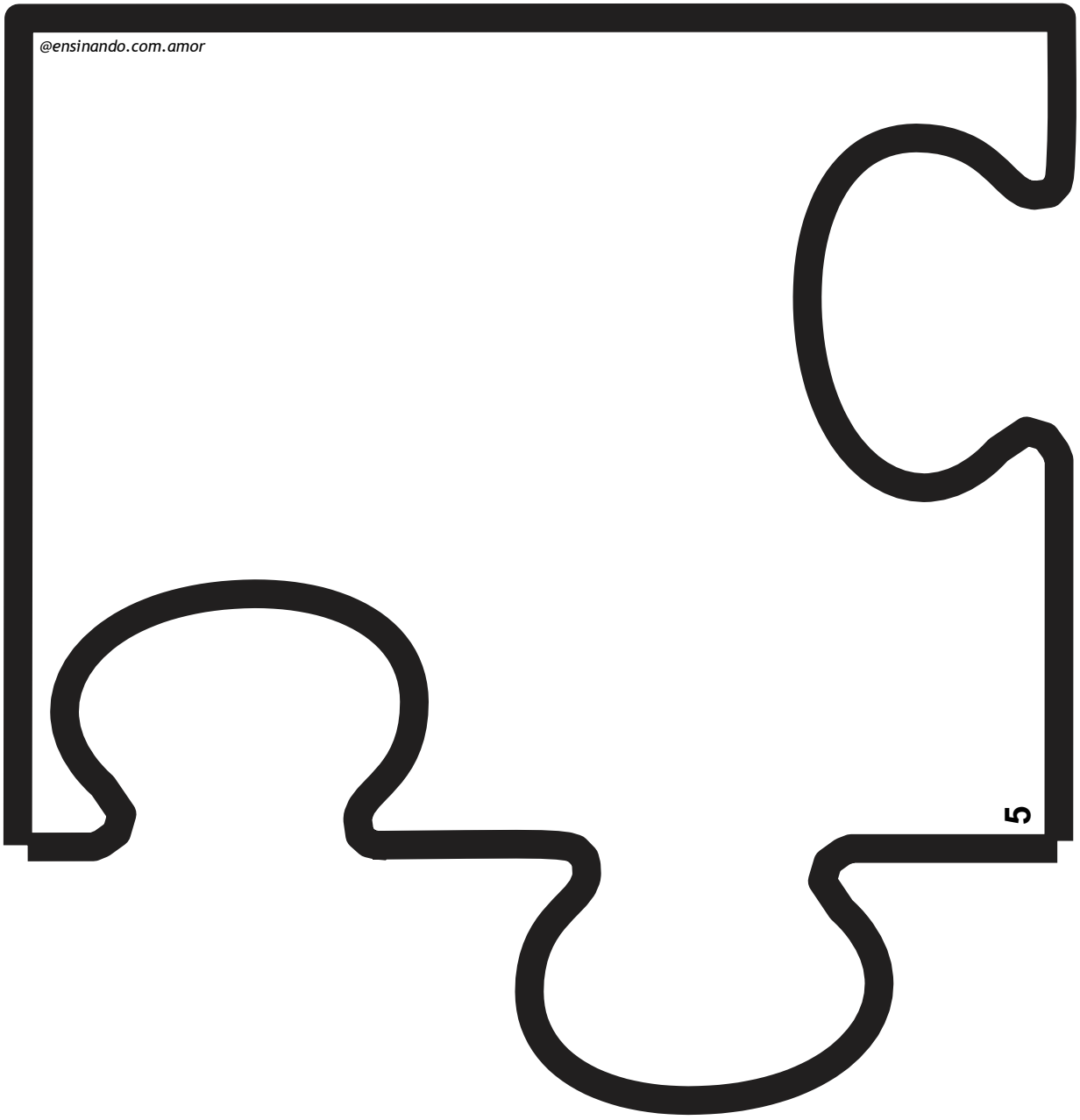
@ensinando.com.amor
5

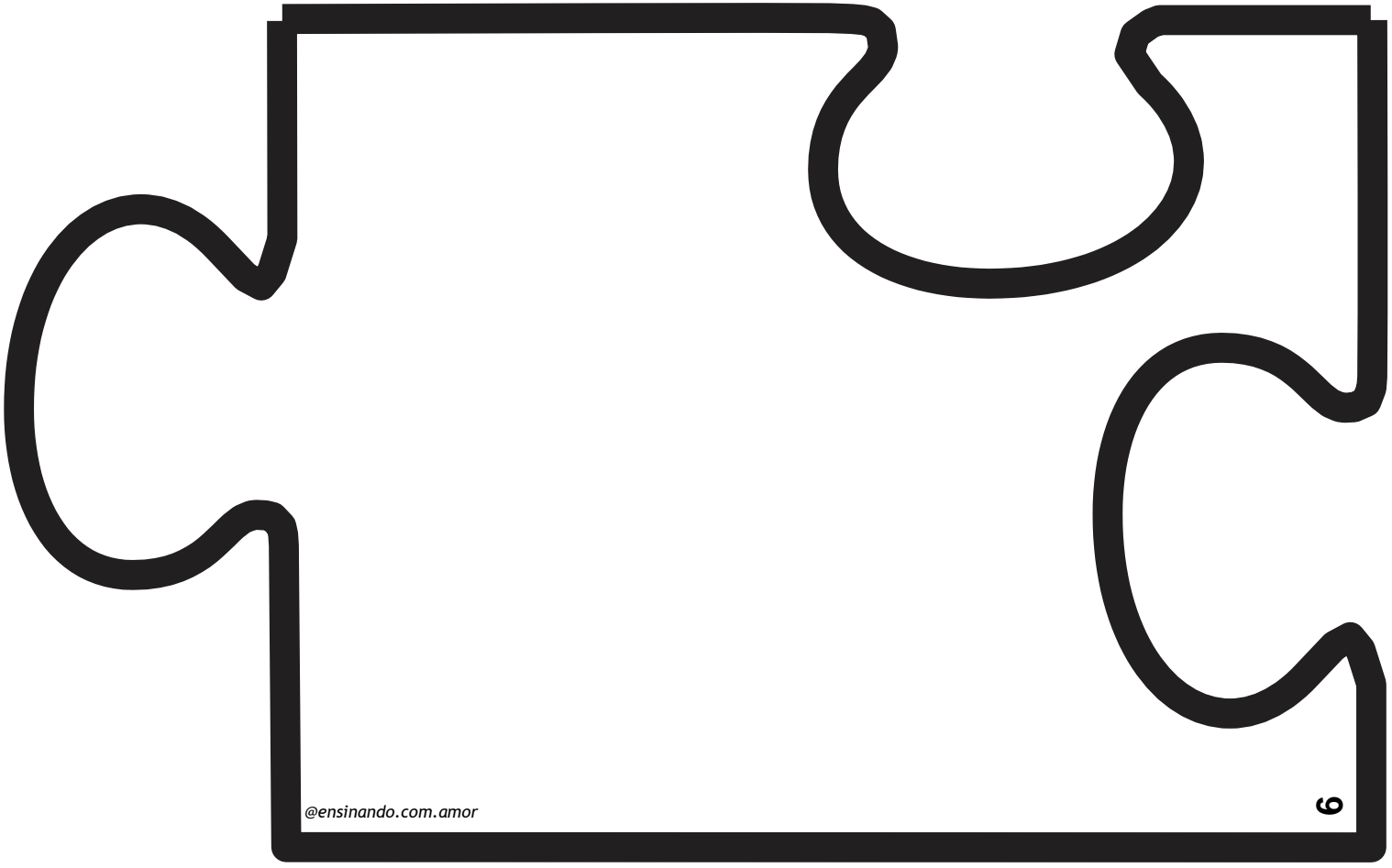
@ensinando.com.amor
6

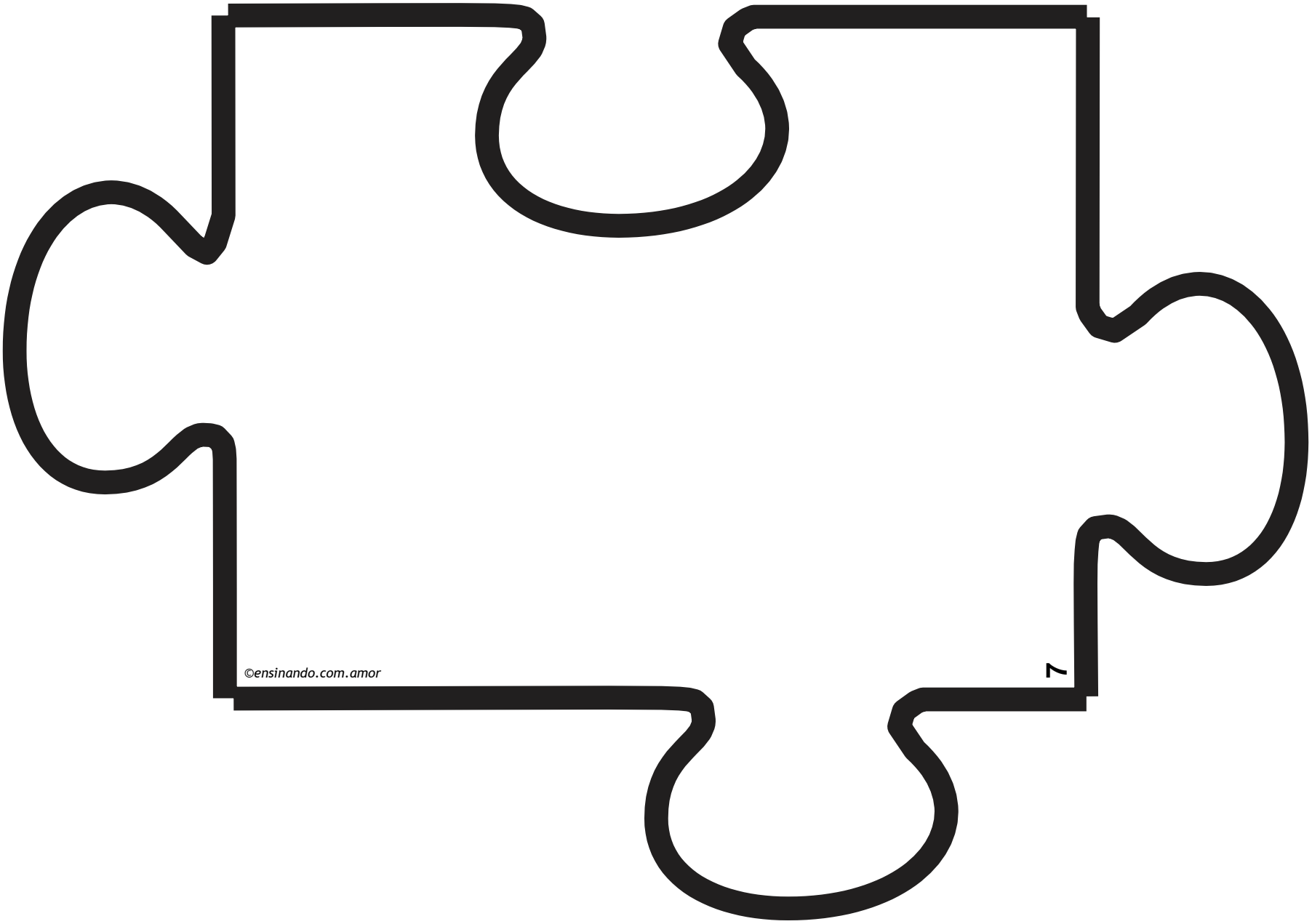
©ensinando.com.amor
7

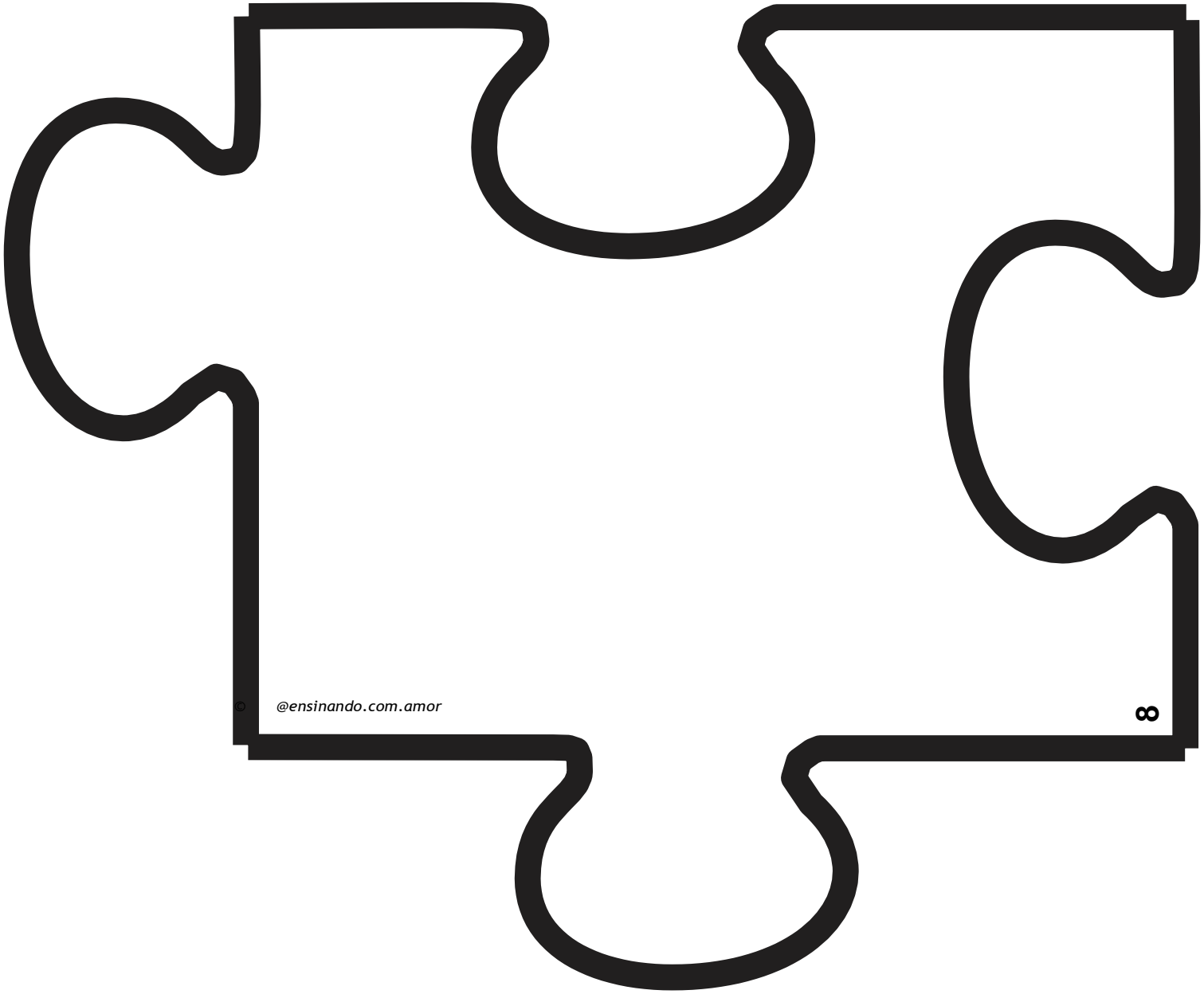
© @ensinando.com.amor
8

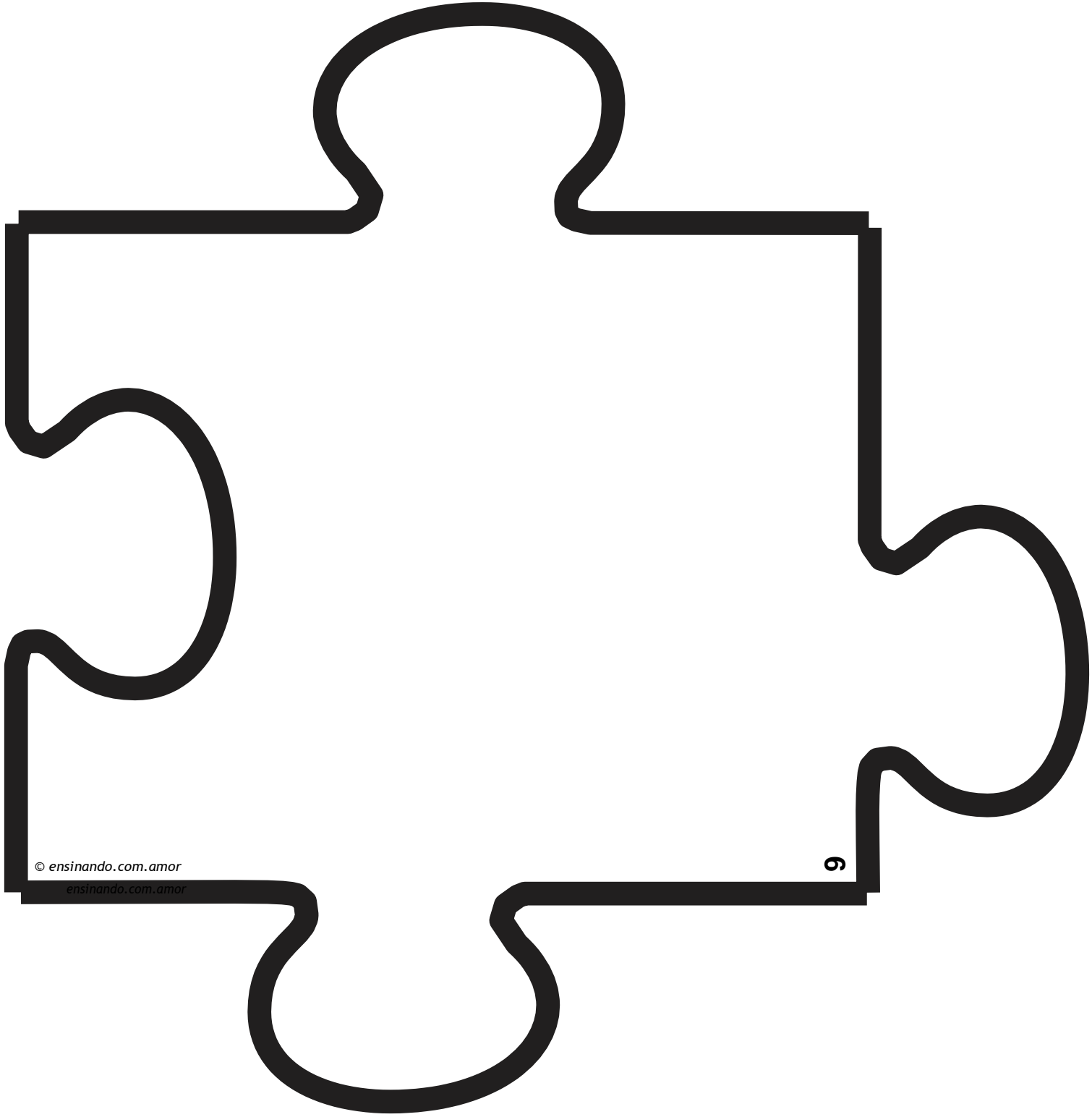
© ensinando.com.amor
ensinando.com.amor
6

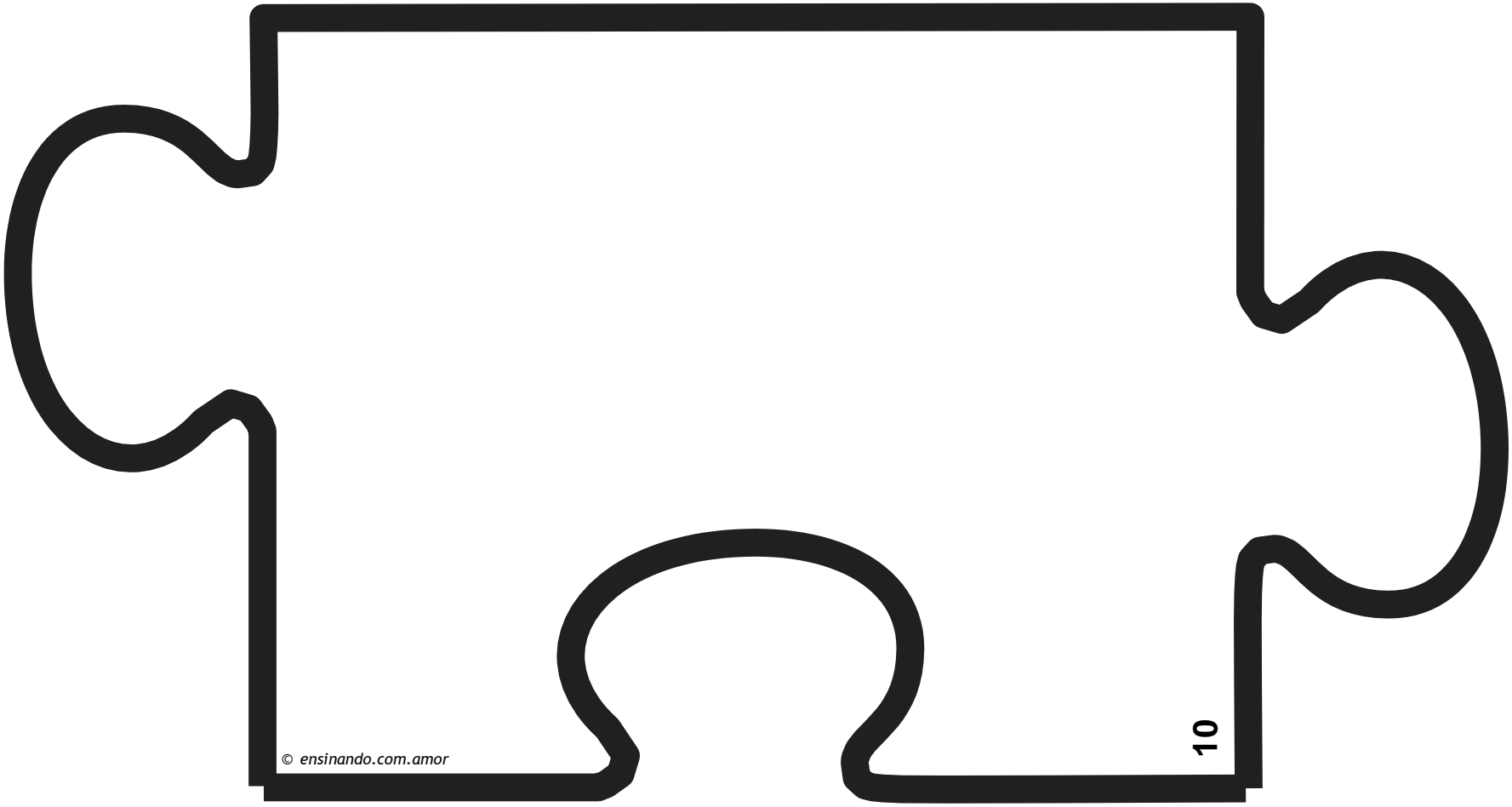
© ensinando.com.amor
10

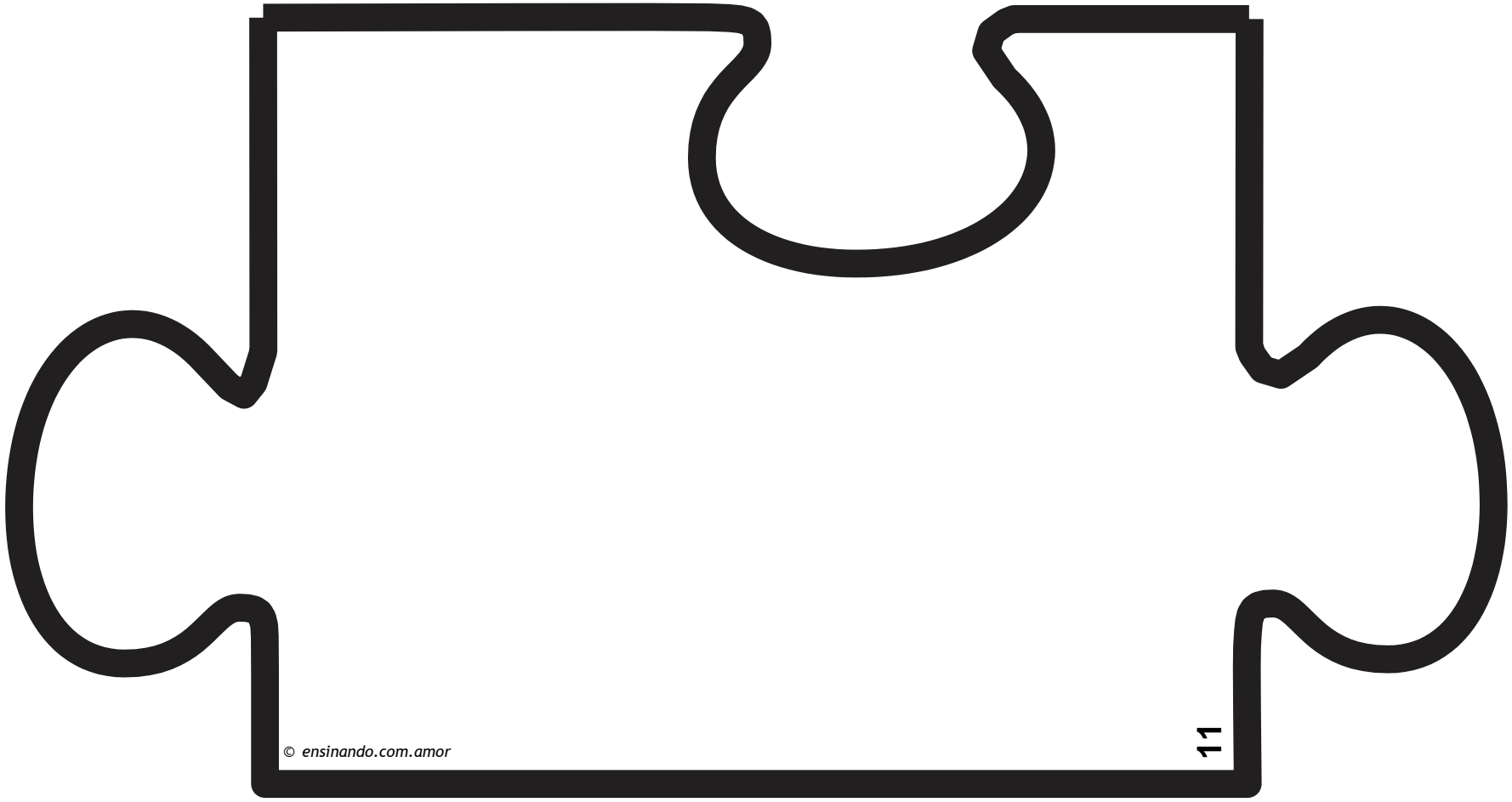
© ensinando.com.amor
11

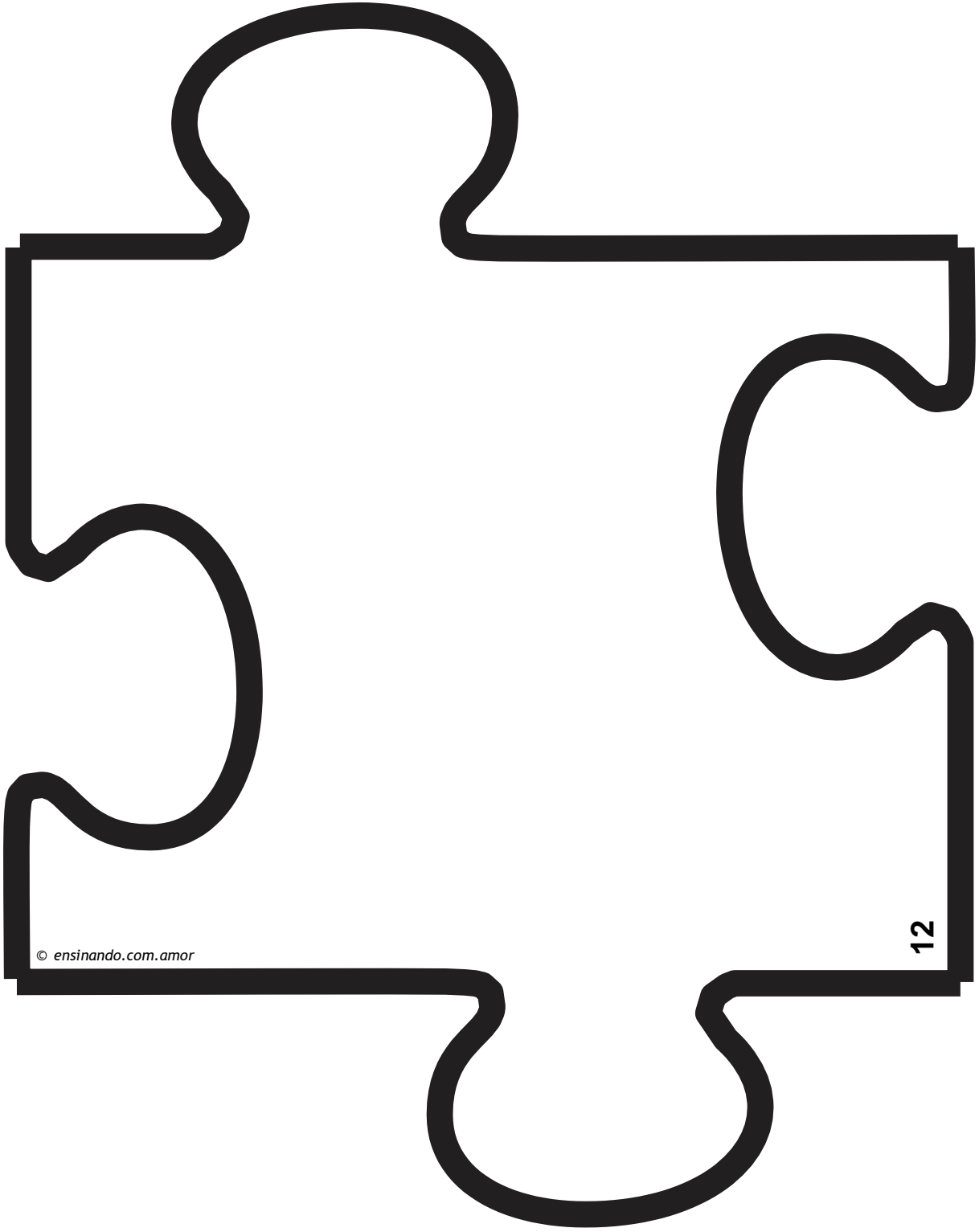
© ensinando.com.amor
12

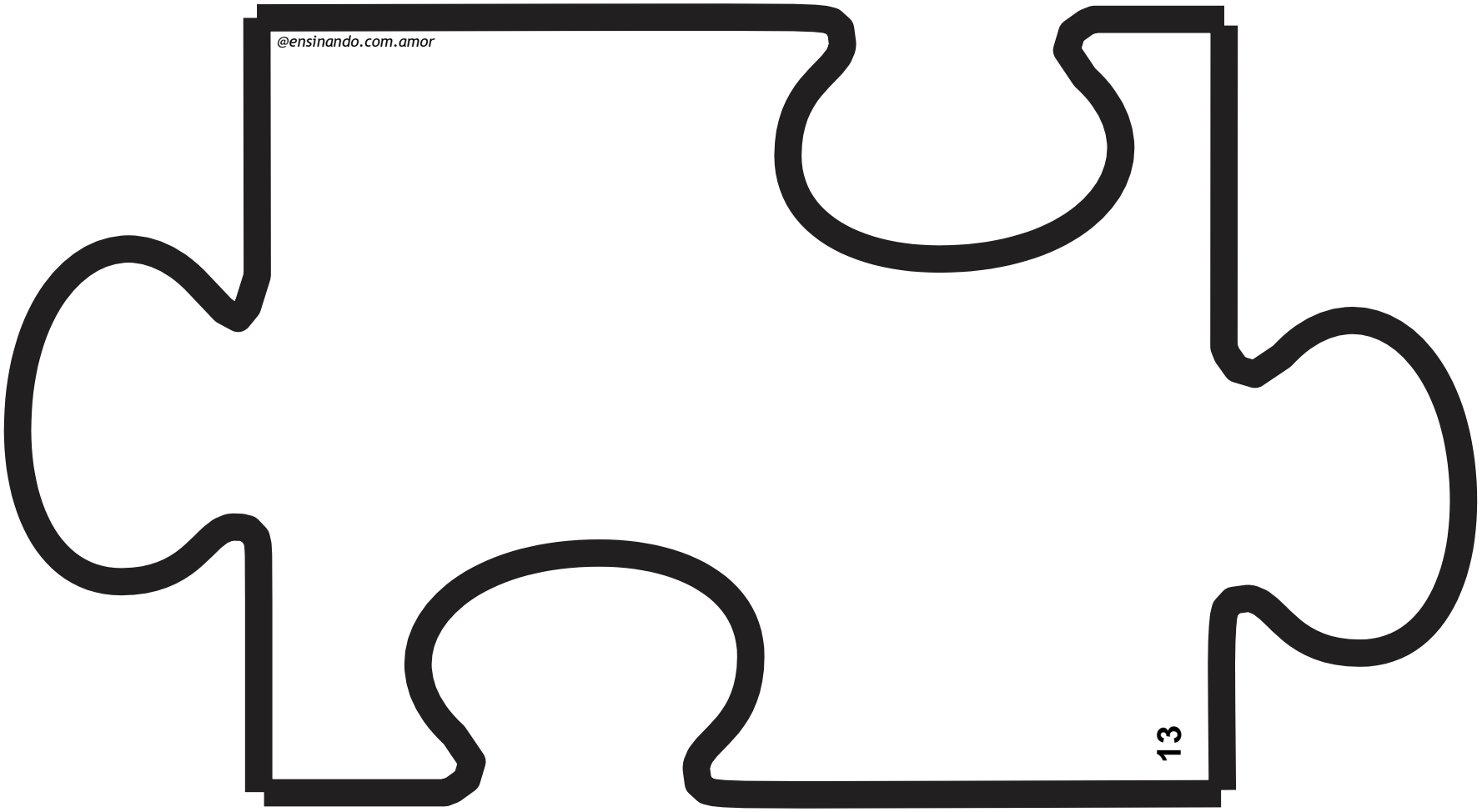
@ensinando.com.amor
13

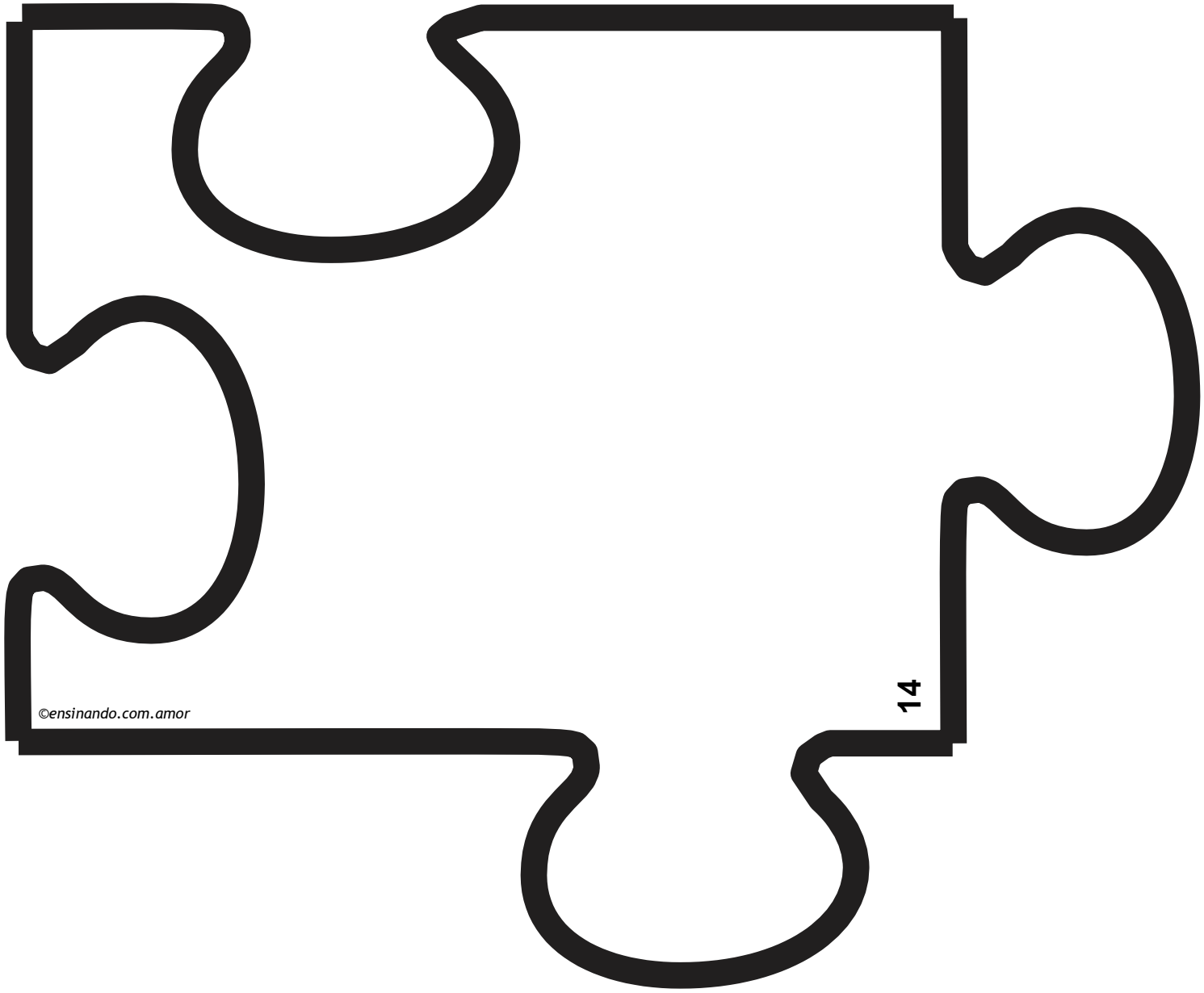
©ensinando.com.amor
14

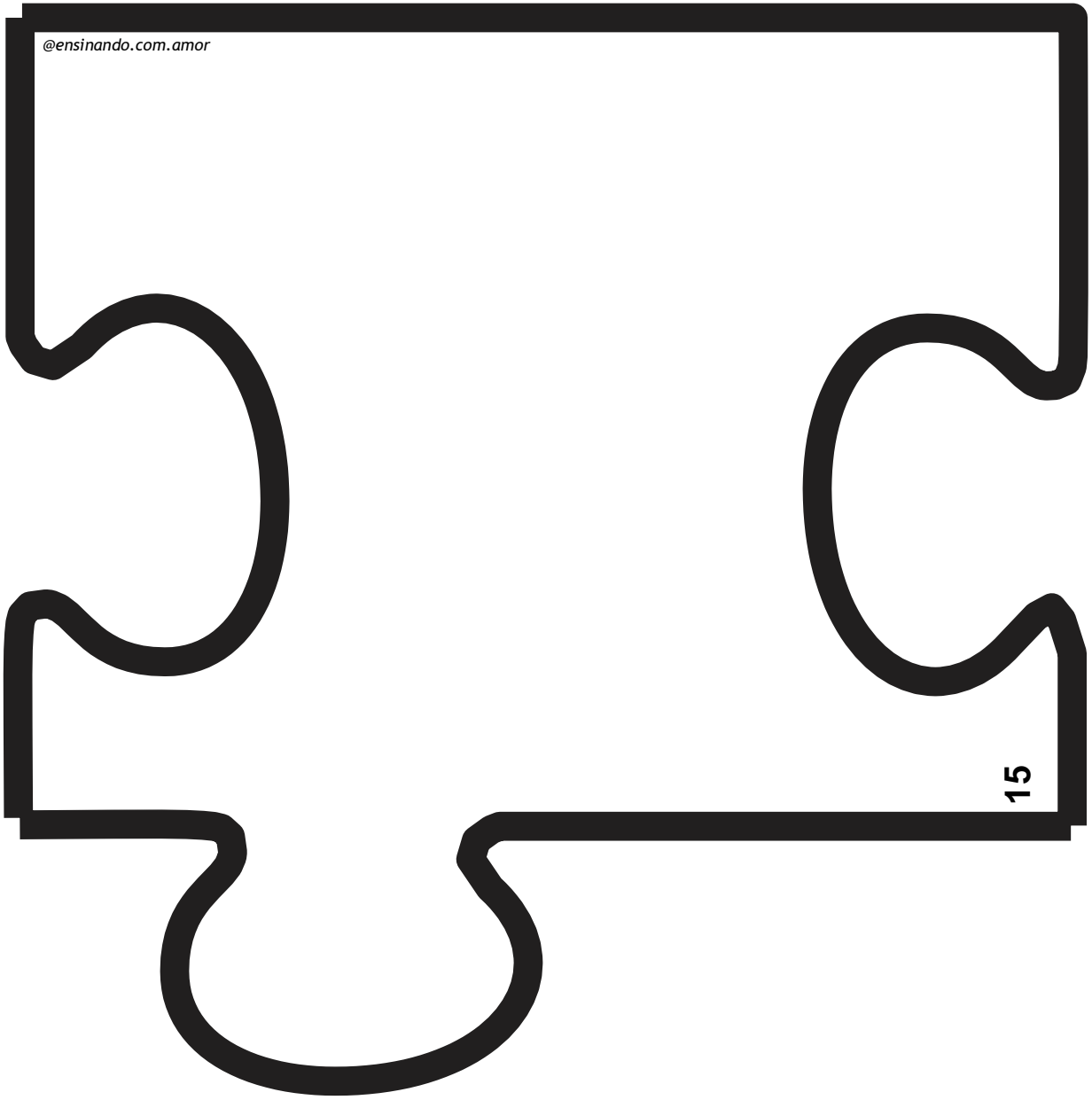
@ensinando.com.amor
15

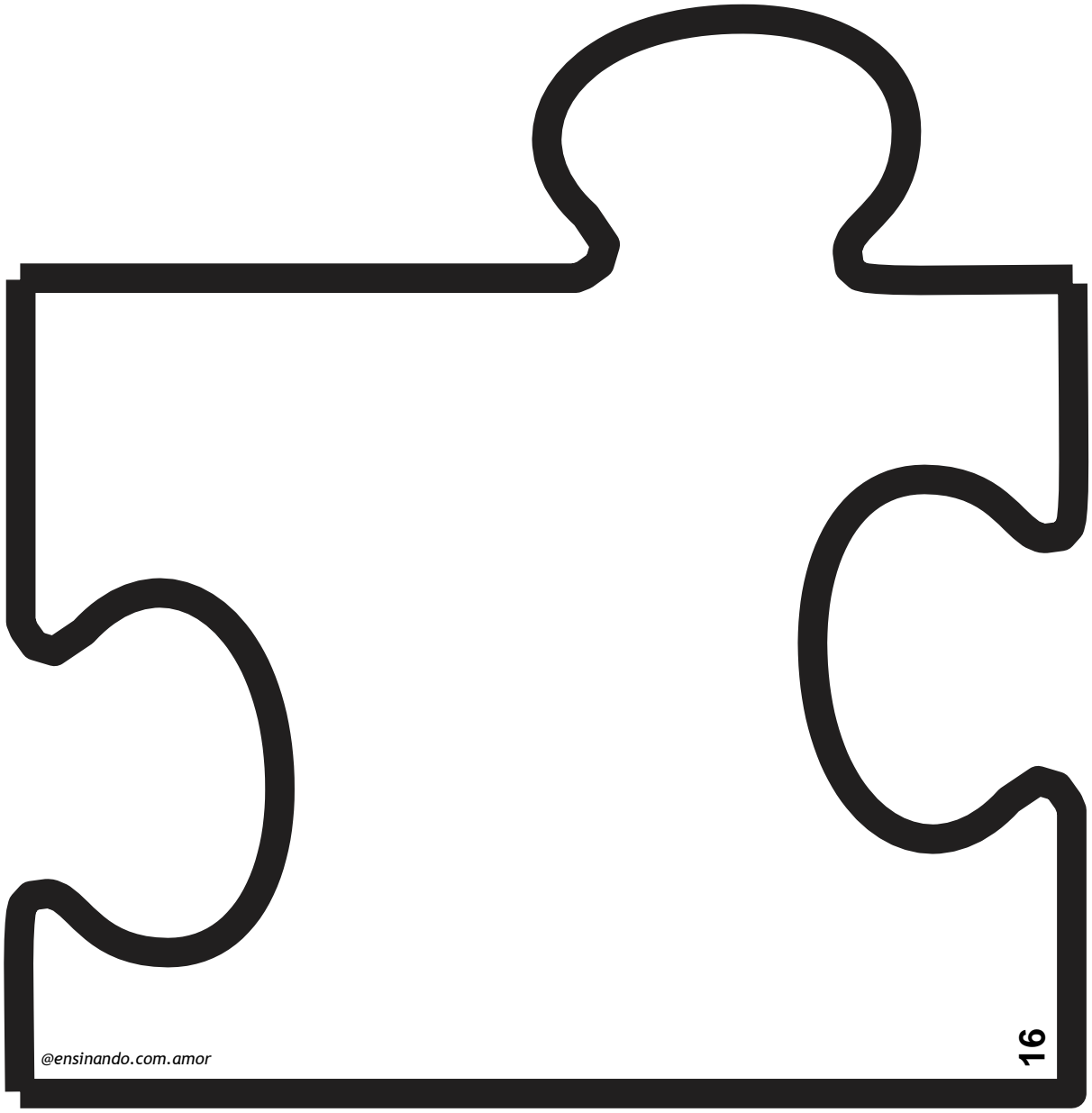
@ensinando.com.amor
16

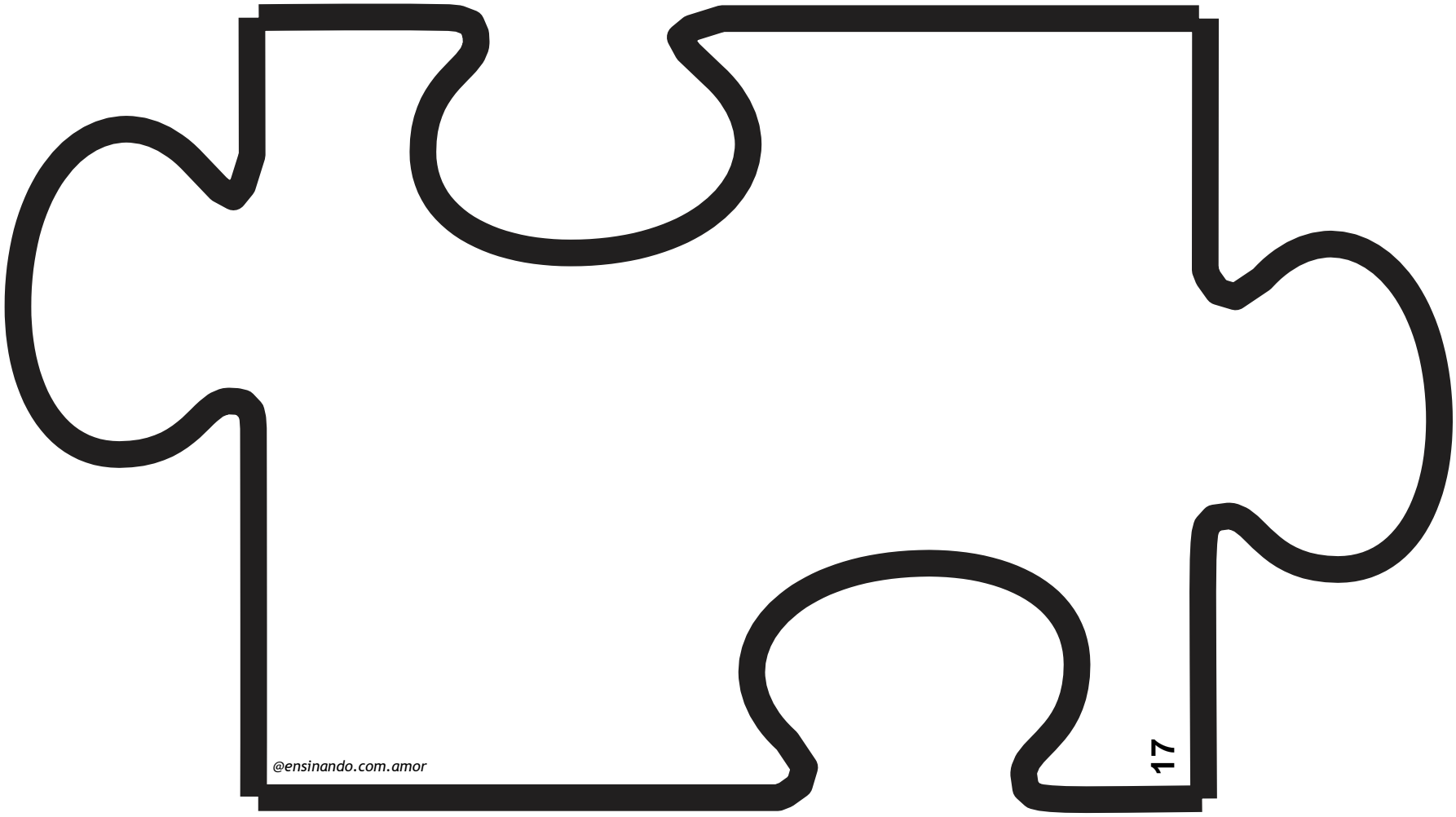
@ensinando.com.amor
17

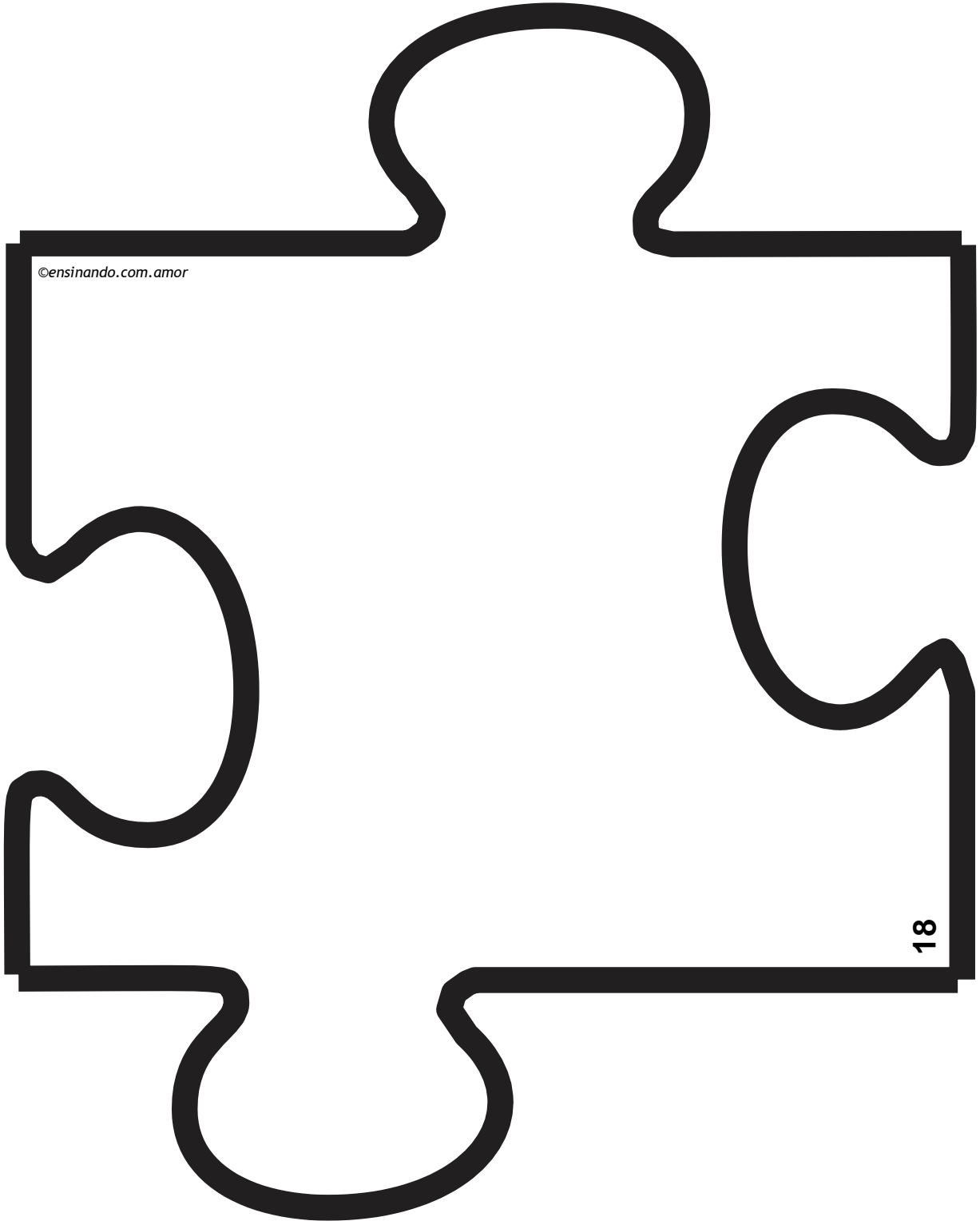
©ensinando.com.amor
18

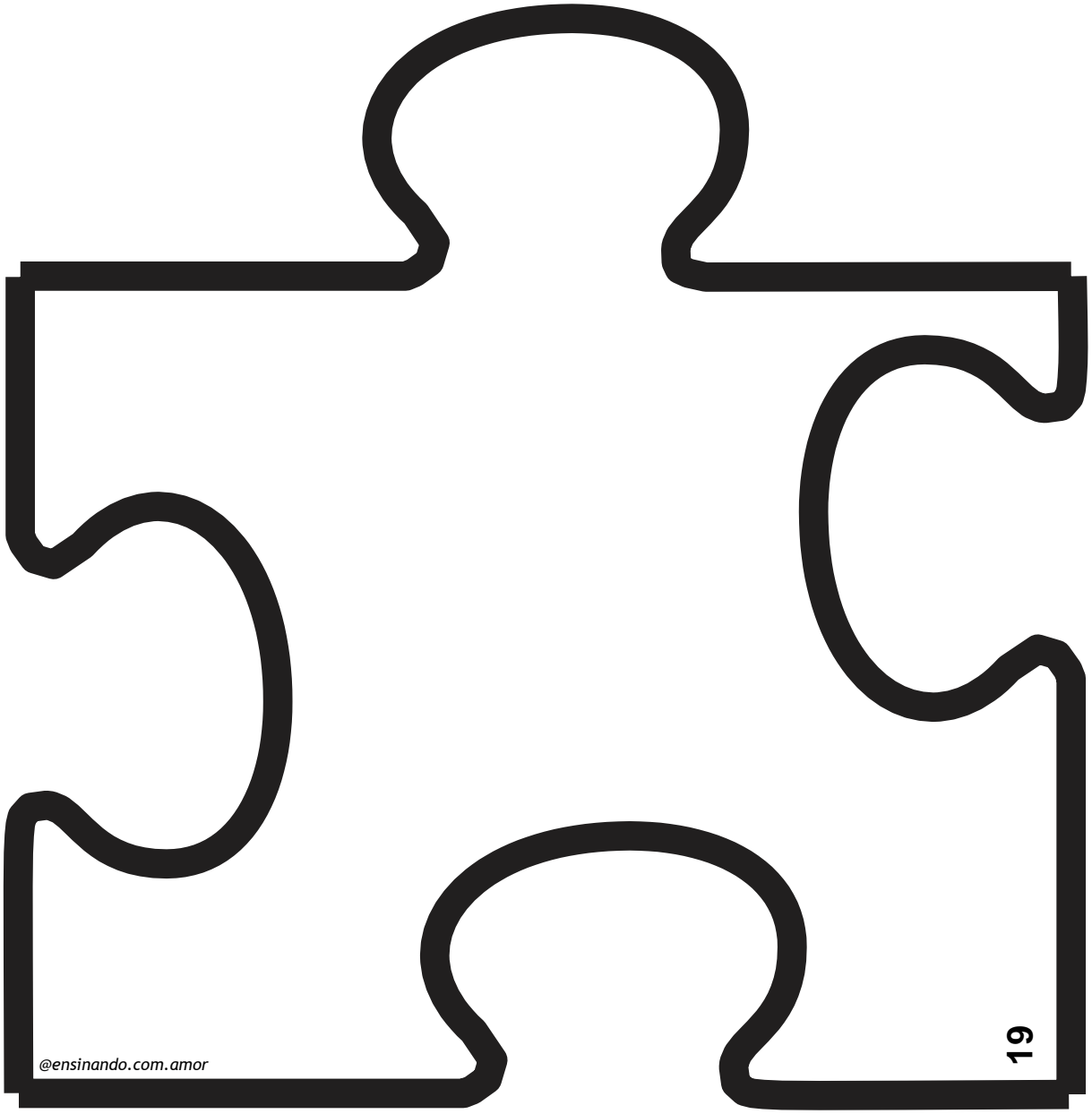
@ensinando.com.amor
19

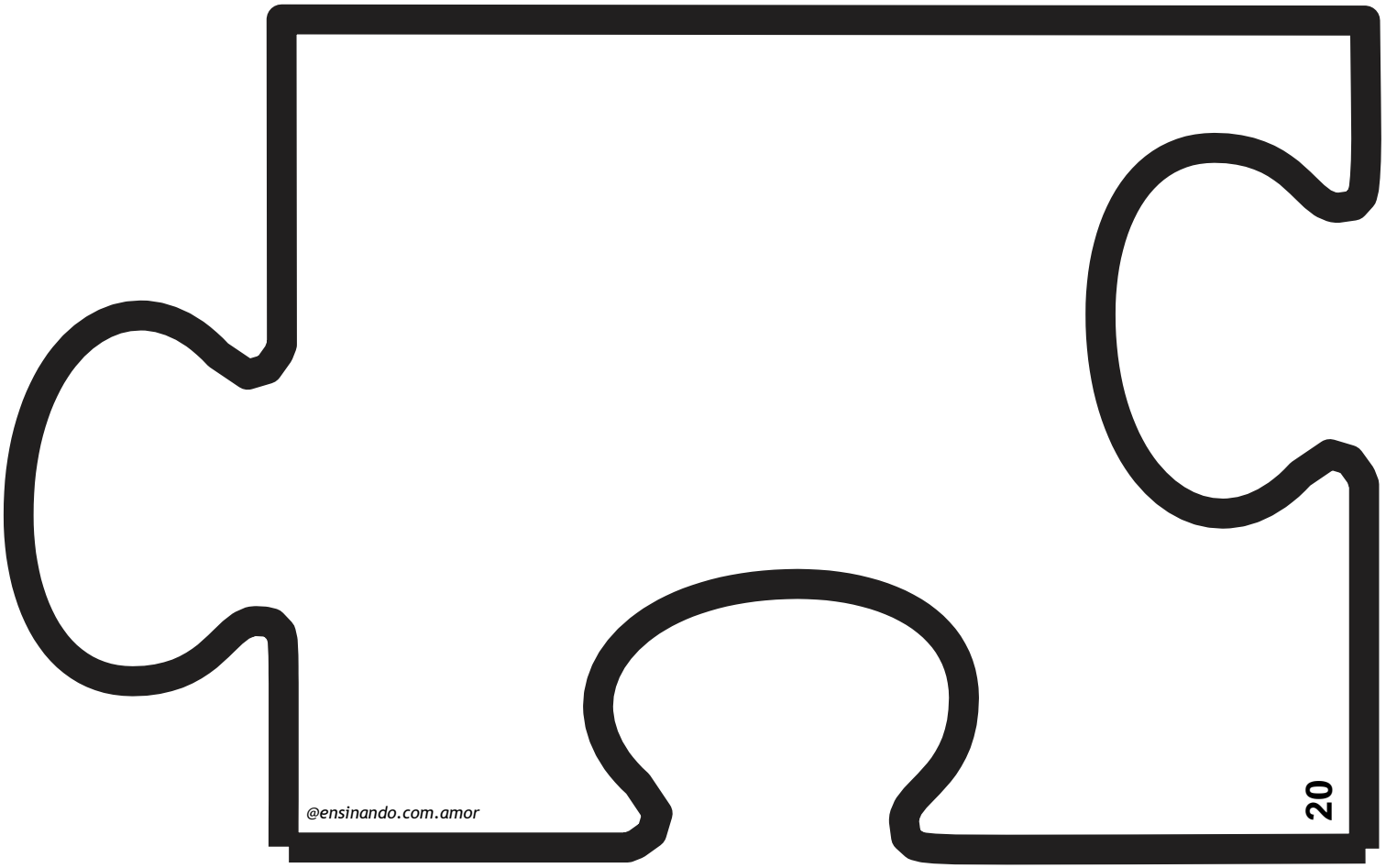
@ensinando.com.amor
20

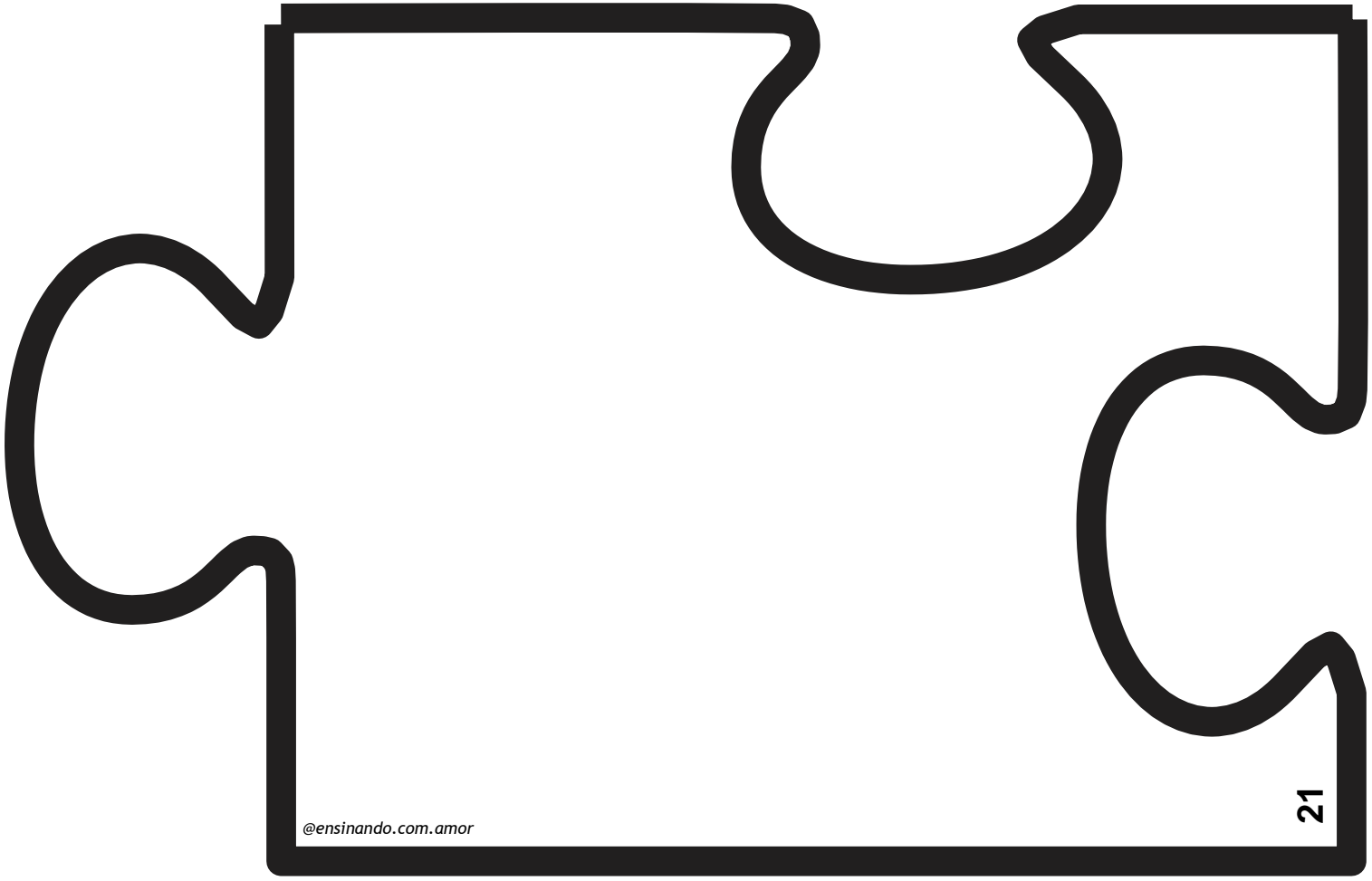
@ensinando.com.amor
21

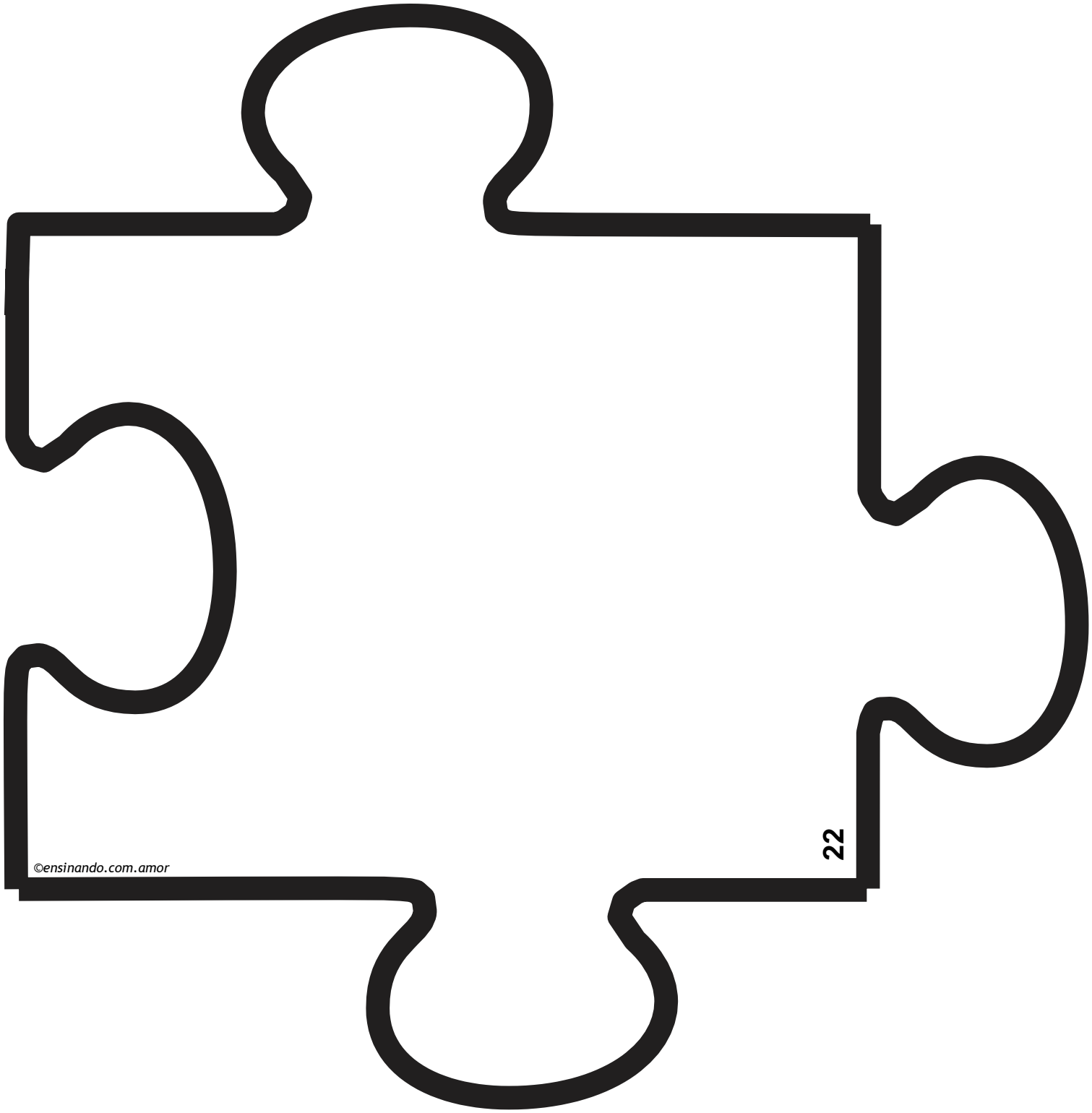

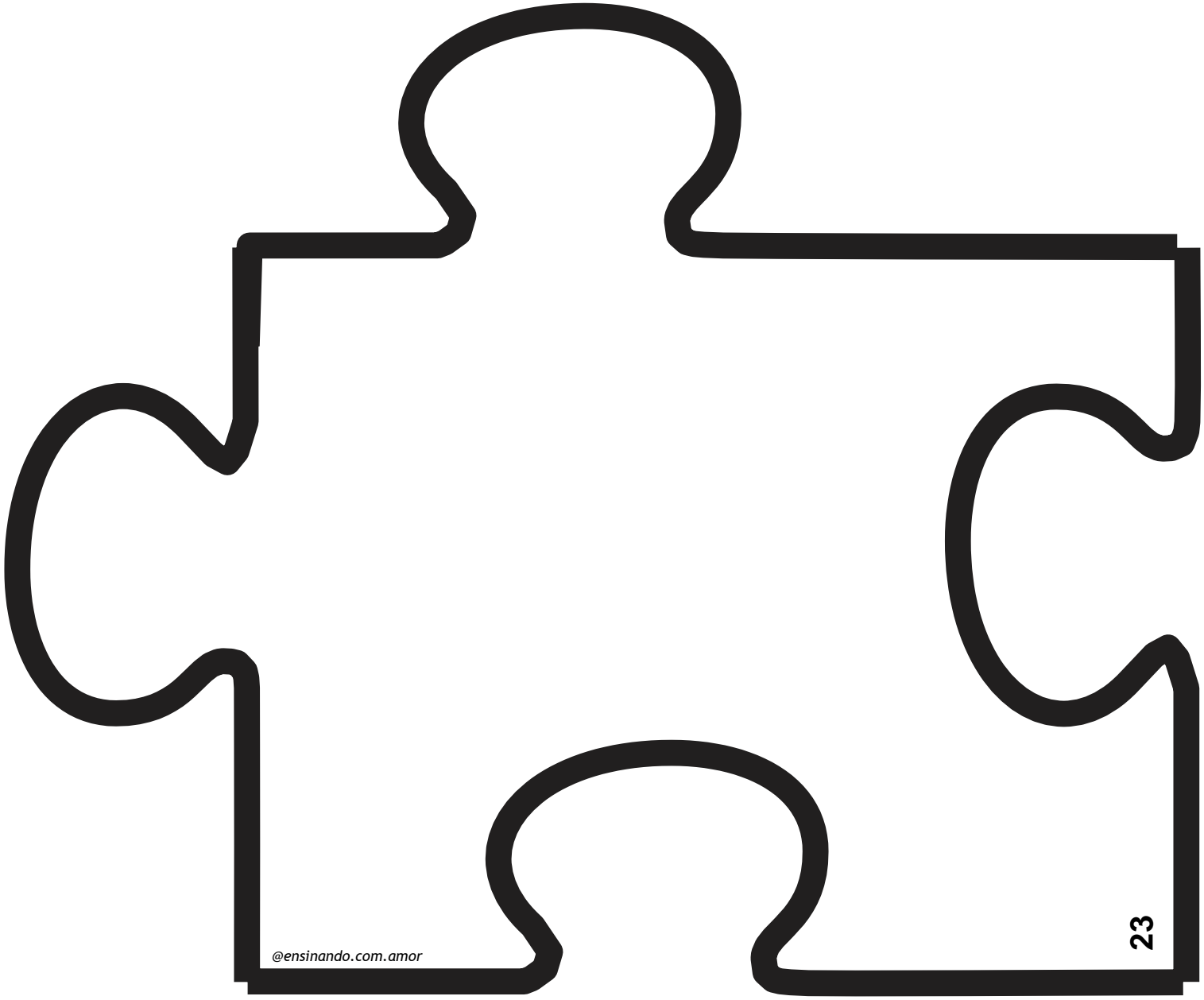

22
©ensinando.com.amor

@ensinando.com.amor
23

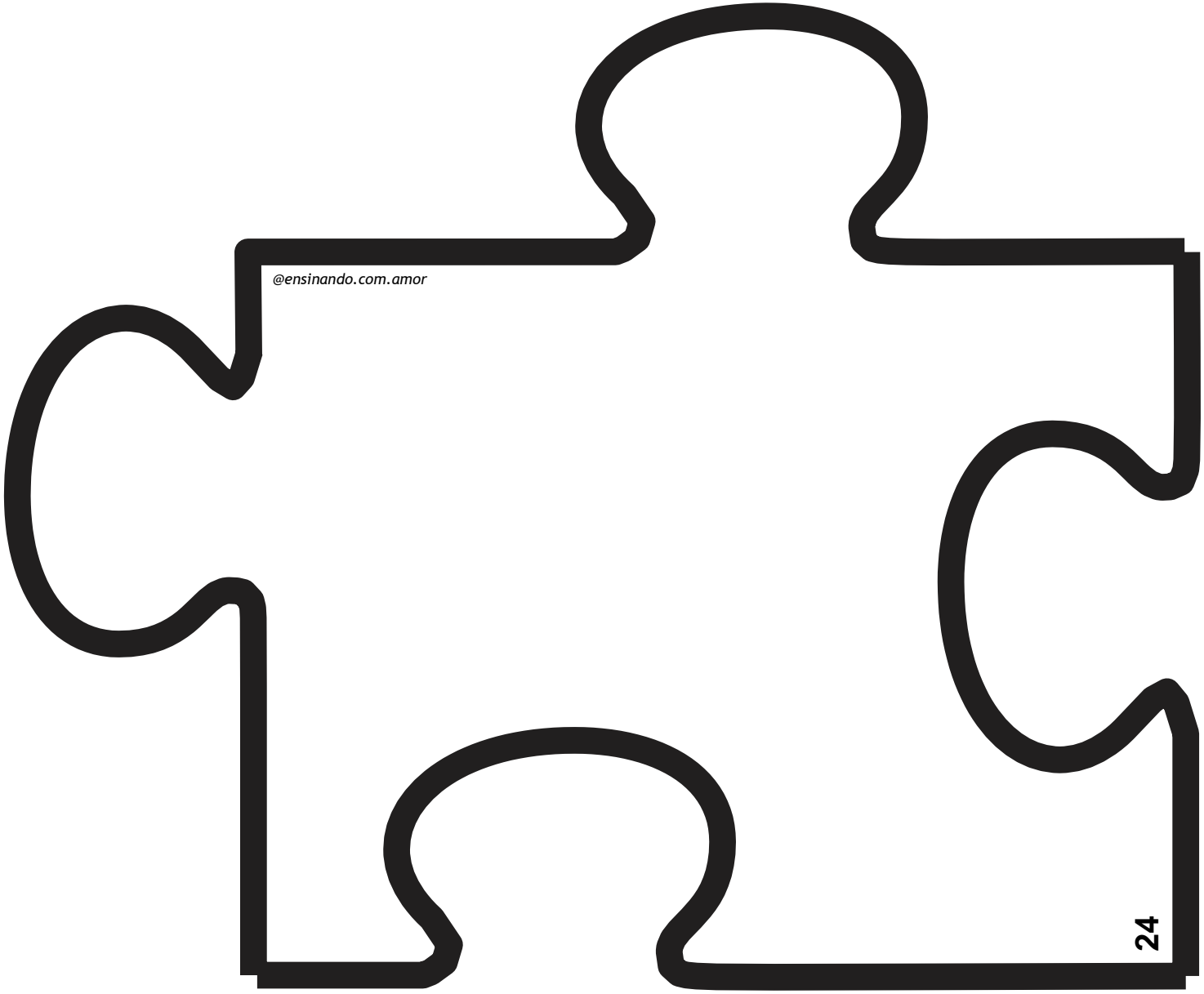
@ensinando.com.amor
24

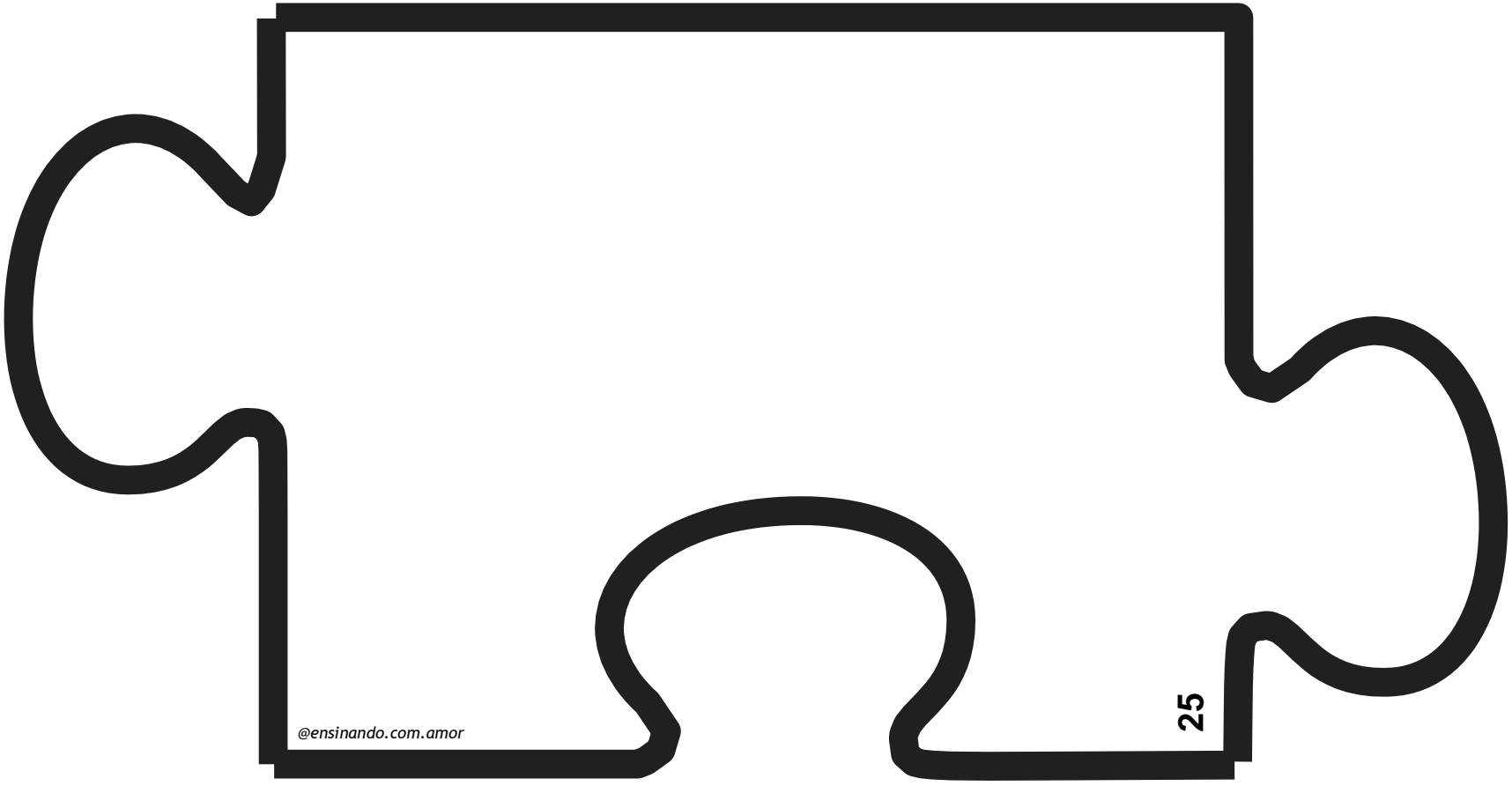
@ensinando.com.amor
25

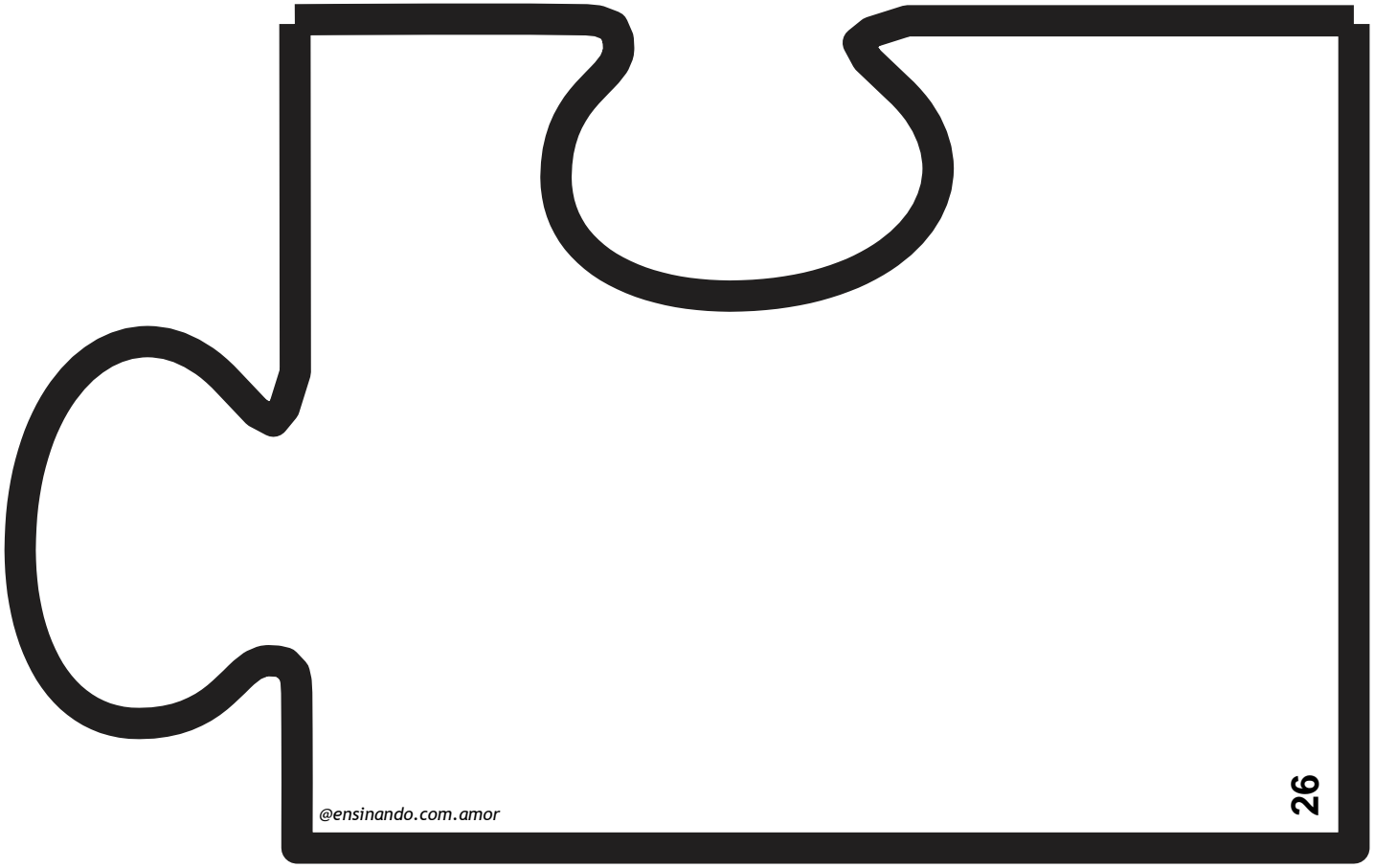
@ensinando.com.amor
26

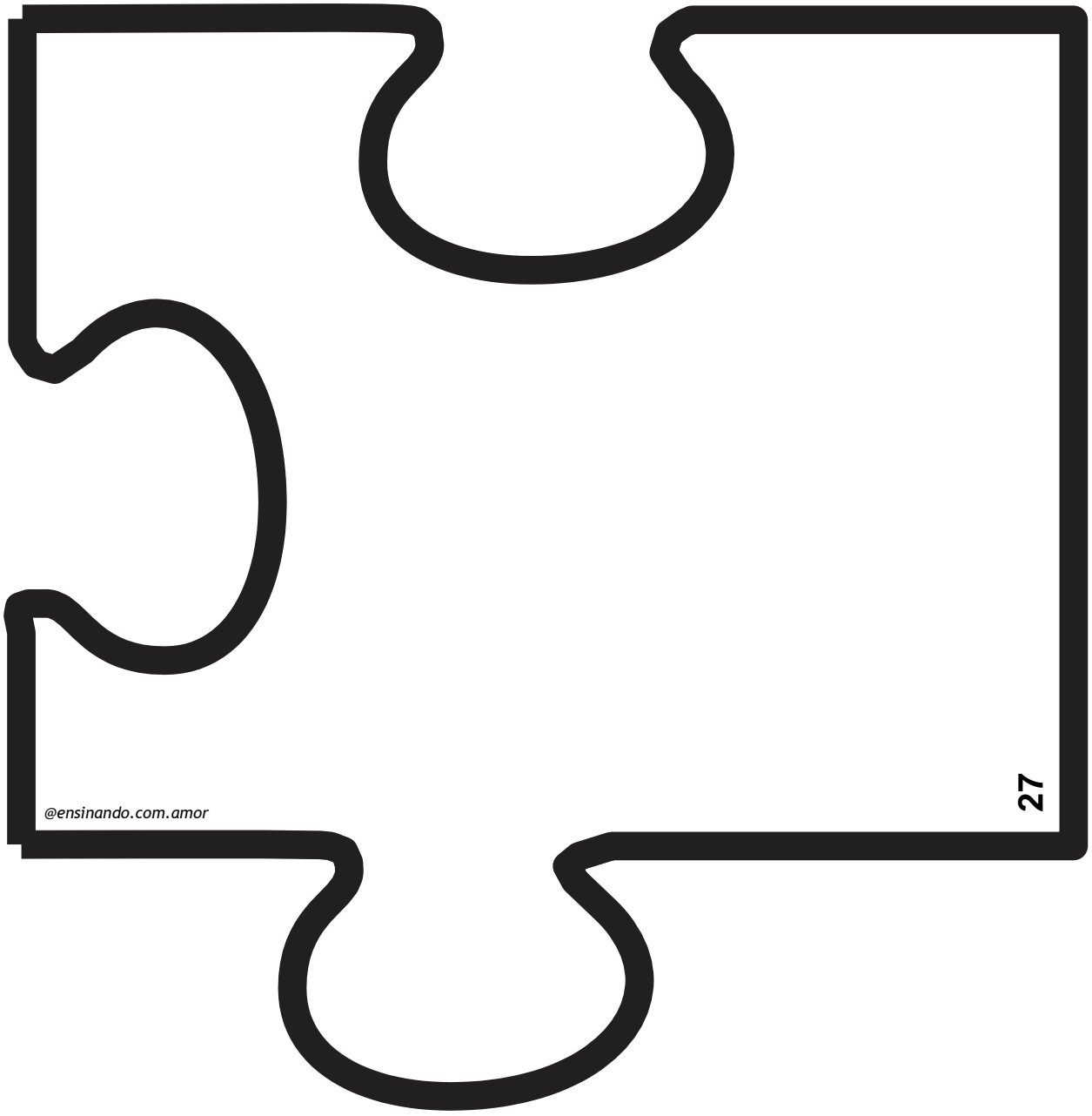
@ensinando.com.amor
27

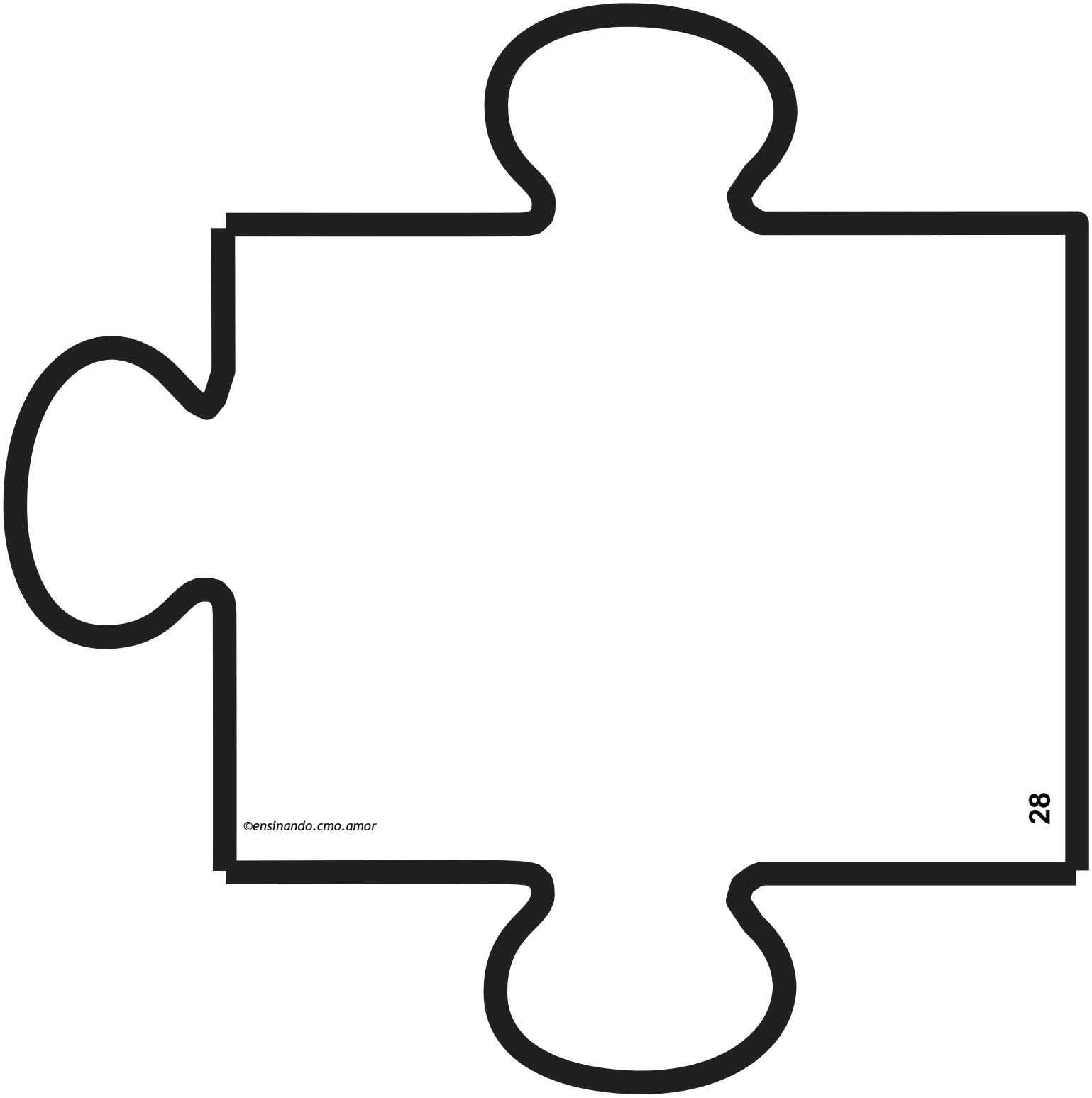
©ensinando.cmo.amor
28

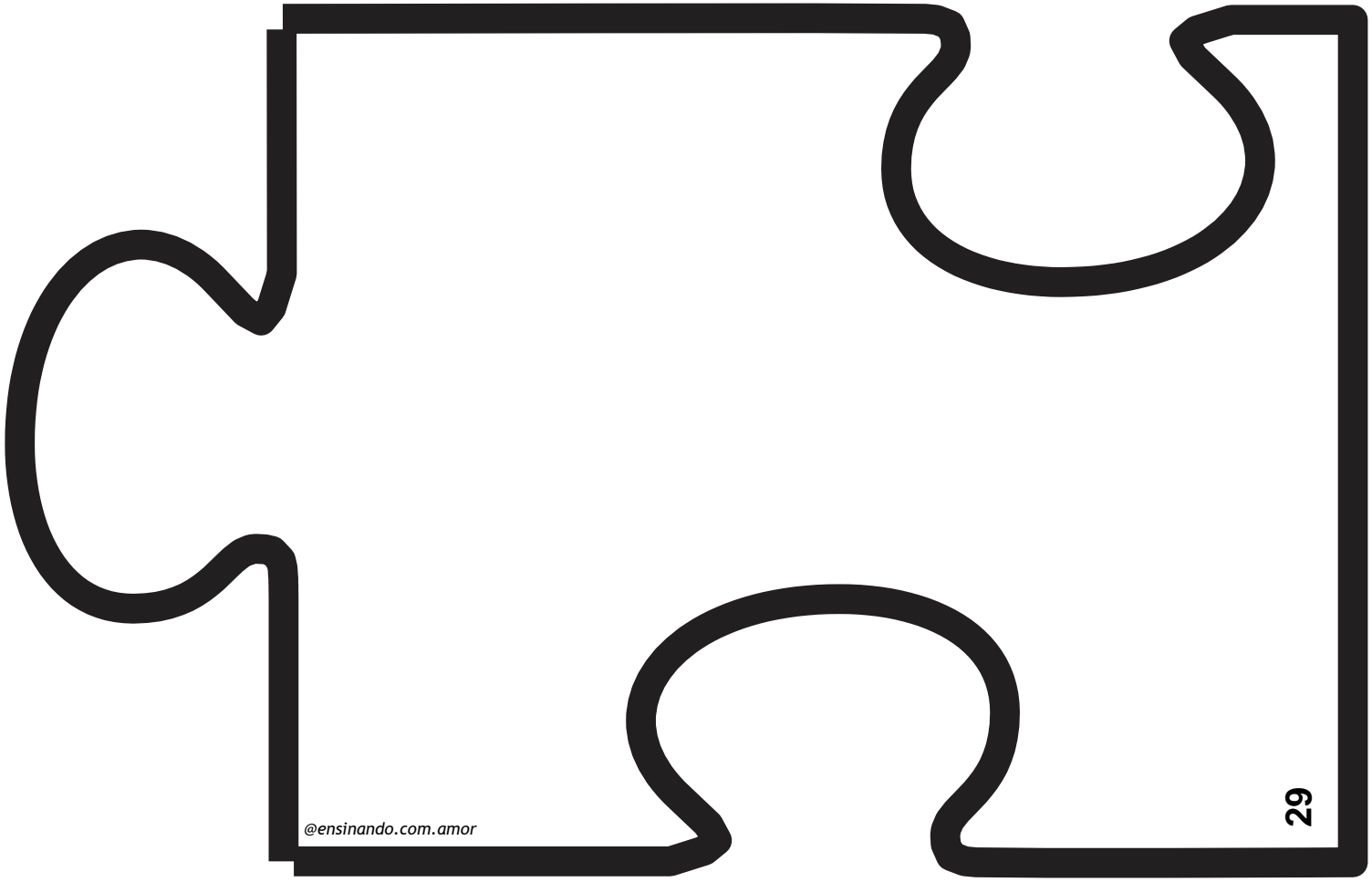
@ensinando.com.amor
29

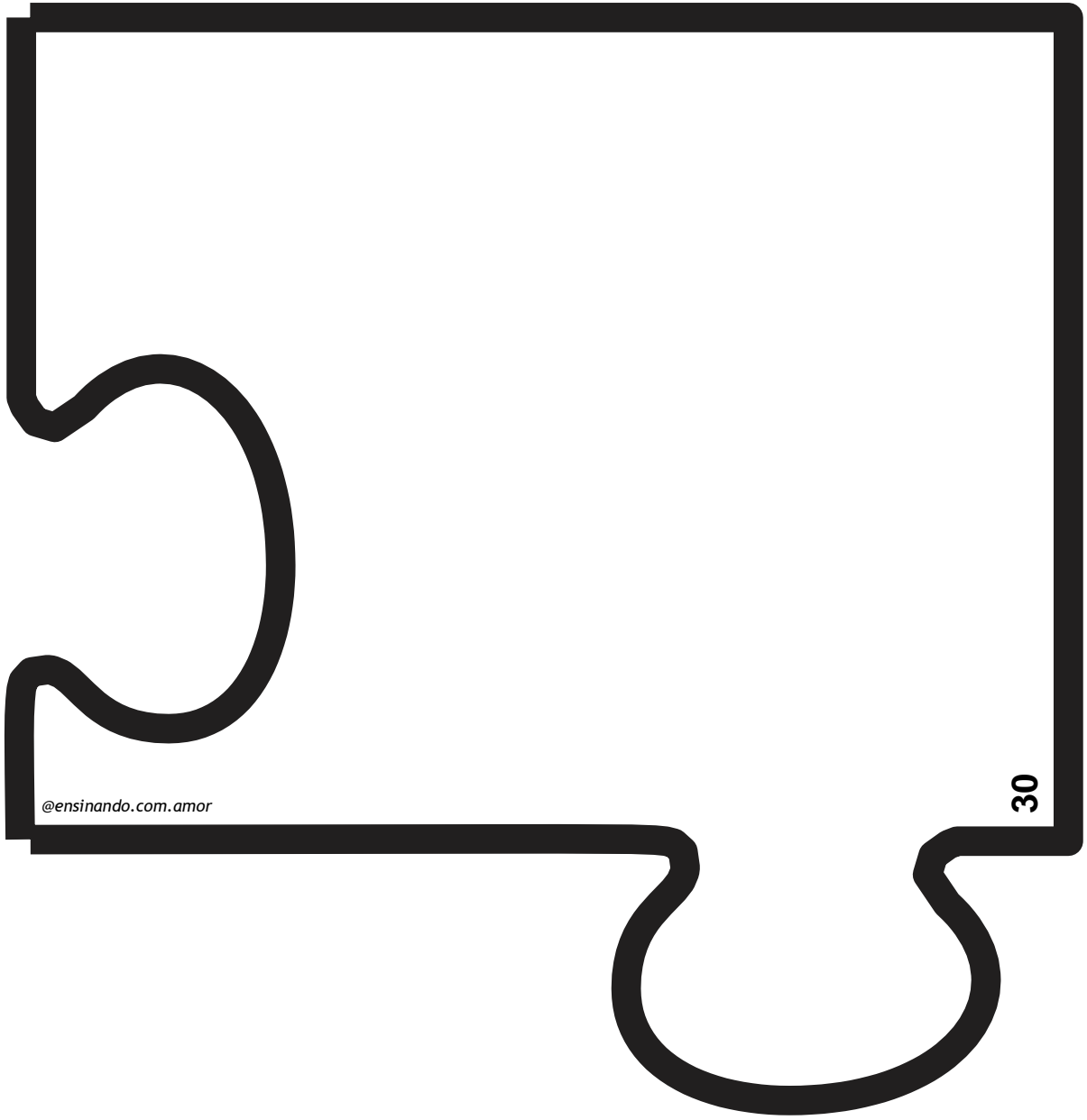
@ensinando.com.amor
30