PREFEITURA MUNICIPAL DE BOM JESUS DO ITABAPOANA-RJ

**SECRETARIA MUNICIPAL DE EDUCAÇÃO, ESPORTE E LAZER**

**SEMEEL**

*A mudança está em nossas mãos*

# Atividades Orientadoras

## 1º ano

# Ensino Fundamental

PREFEITURA MUNICIPAL BOM JESUS DO ITABAPOANA

SME SECRETARIA MUNICIPAL DE EDUCAÇÃO

UNIDADE ESCOLAR:

PROFESSOR(A)

ANO DE ESCOLARIDADE: 1º ANO

DATA

NOME:

HOJE É? SEGUNDA TERÇA QUARTA QUINTA SEXTA

CÓDIGO BNCC: EF01LP07.RJ / EF01LP05 / EF01LP10

# LÍNGUA PORTUGUESA

ESCUTE O TEXTO ABAIXO:

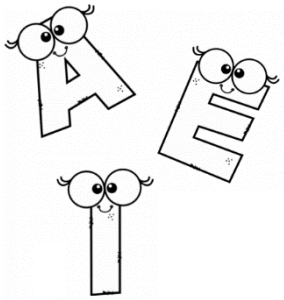

**A, E, I, O, U, VAMOS APRENDER,**

**COM AS VOGAIS PODEMOS ESCREVER!**

**ELAS ESTÃO EM TODO LUGAR,**

**VAMOS JUNTOS PRATICAR!**

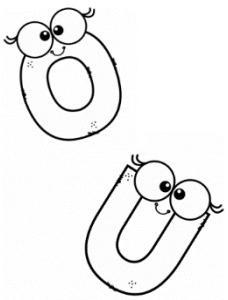

**1.**

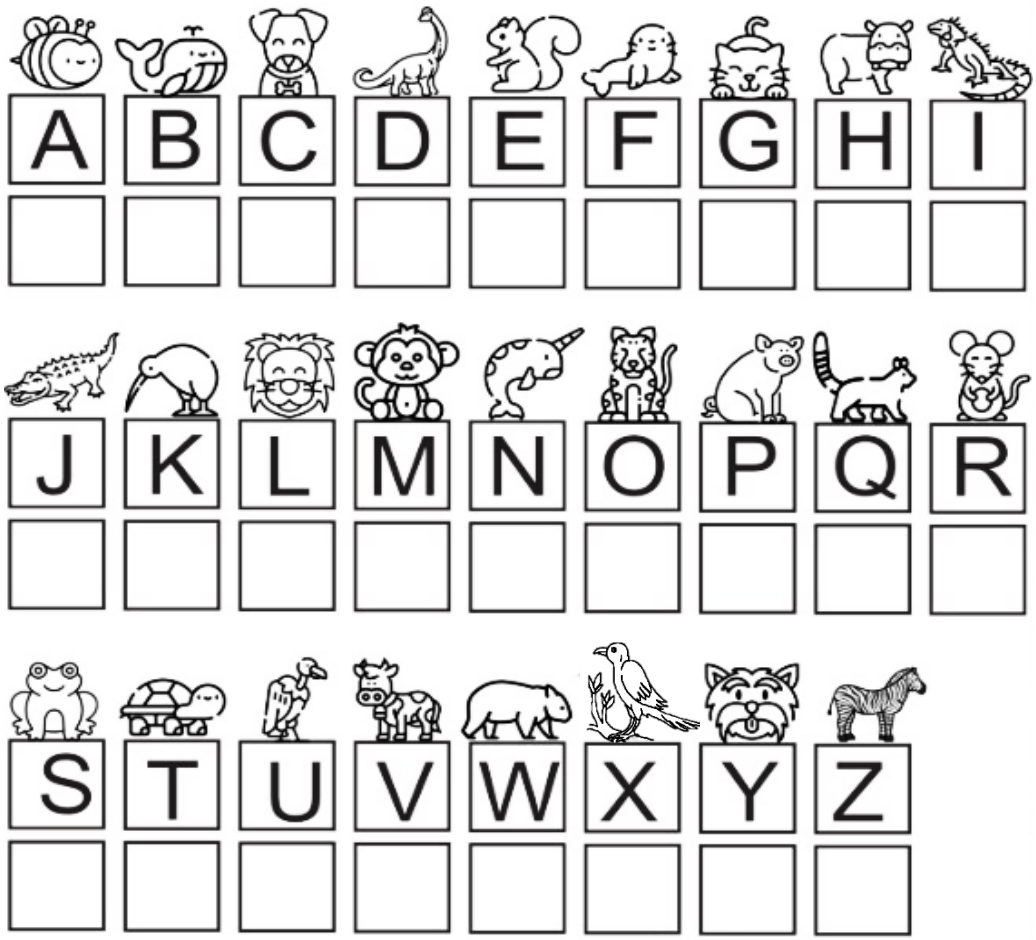

OBSERVE O ALFABETO, COPIE AS LETRINHAS E PINTE SOMENTE AS VOGAIS:

**2.**

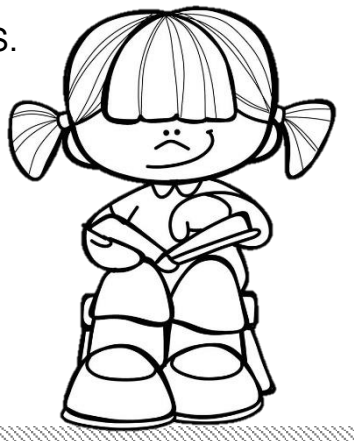

MARQUE A ALTERNATIVA EM QUE APARECEM APENAS VOGAIS.

(A) B C A E I

(B) A E I O U

(C) G K 1 3 U

(D) W X Y Z O

## CADÊ AS VOGAIS?

**3.** AS VOGAIS SUMIRAM! OBSERVE AS FIGURAS E COMPLETE AS PALAVRAS COM AS VOGAIS QUE FALTAM.

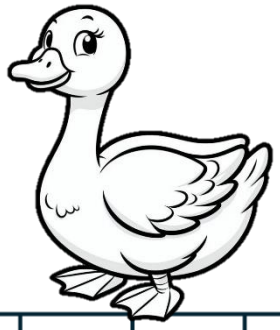

| | | | |
|---|---|---|---|
| P | | T | |

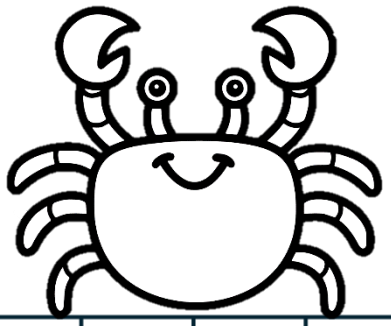

| | | | |
|---|---|---|---|
| S | | R | |

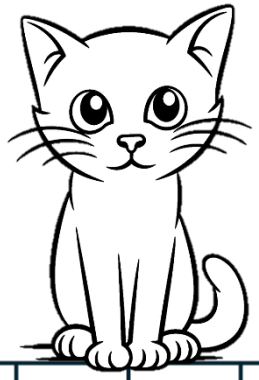

| | | | |
|---|---|---|---|
| G | | T | |

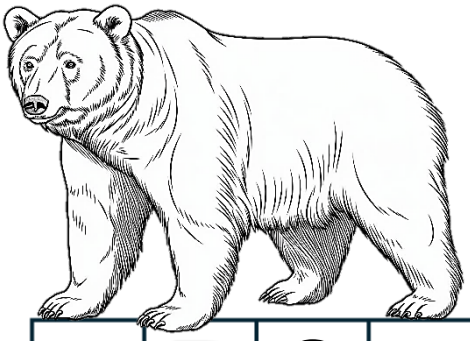

| | | | |
|---|---|---|---|
| | R | S | |

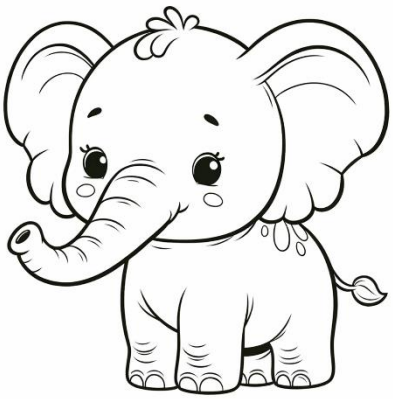

| | | | | | | | |
|---|---|---|---|---|---|---|---|
| | L | | F | | N | T | |

PREFEITURA MUNICIPAL BOM JESUS DO ITABAPOANA

SME SECRETARIA MUNICIPAL DE EDUCAÇÃO

UNIDADE ESCOLAR:

PROFESSOR(A)

ANO DE ESCOLARIDADE: 1º ANO

DATA

NOME:

HOJE É? SEGUNDA TERÇA QUARTA QUINTA SEXTA

CÓDIGO BNCC: (EF01MA01 / EF01MA03 / EF01MA04

# MATEMÁTICA

**1.**

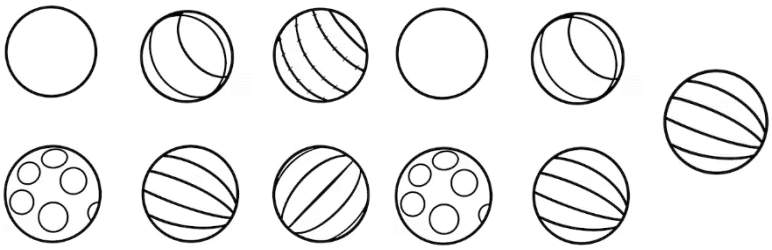

VEJA AS BOLINHAS DE GUDE QUE GUSTAVO GANHOU EM UM JOGO:

QUANTAS BOLINHAS DE GUDE GUSTAVO GANHOU?

(A) NOVE.

(B) ONZE.

(C) DOZE.

(D) TREZE.

**2.**

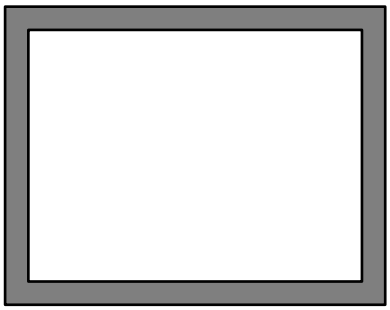

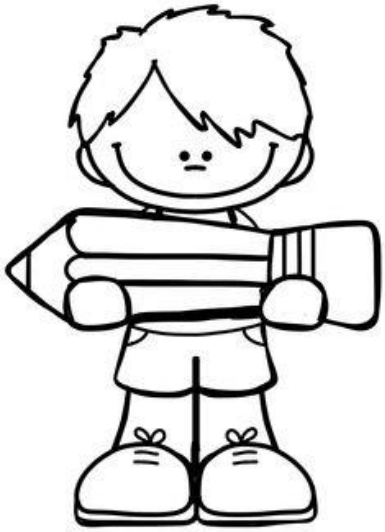

ESCREVA COM ALGARISMOS A QUANTIDADE DE BOLINHAS DE GUDE QUE GUSTAVO GANHOU:

**3.**

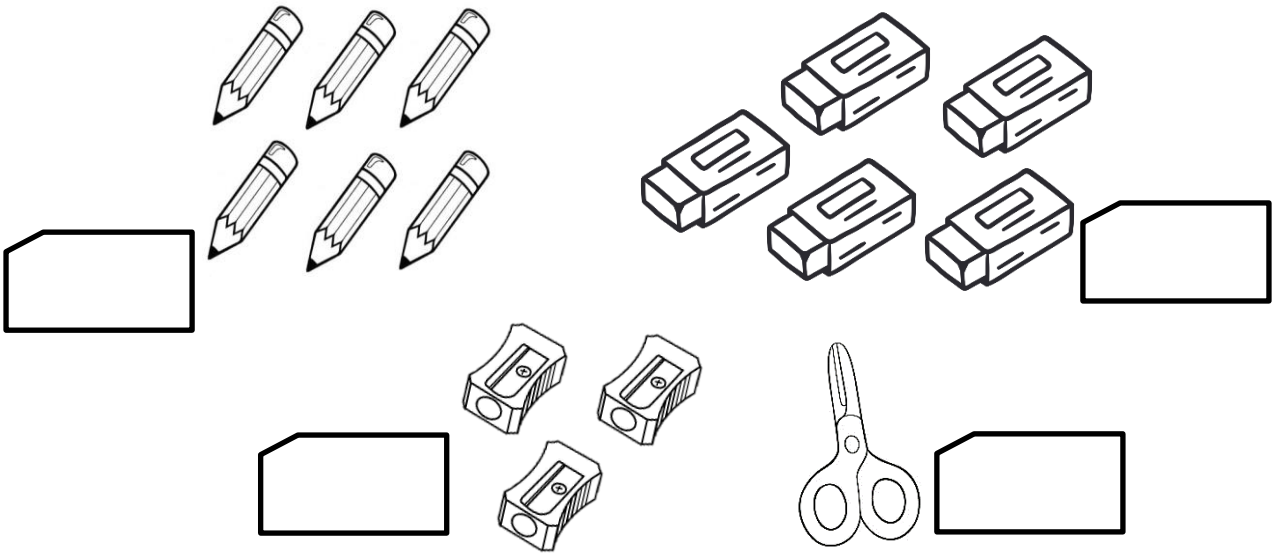

CONTE QUANTOS OBJETOS JOANA SEPAROU PARA LEVAR PARA ESCOLA E ESCREVA O NÚMERO CORRESPONDENTE NAS ETIQUETAS:

**4.** QUAL MATERIAL JOANA SEPAROU EM MAIOR QUANTIDADE?

(A) LÁPIS.

(B) TESOURA.

(C) BORRACHA.

(D) APONTADOR.

**5.**

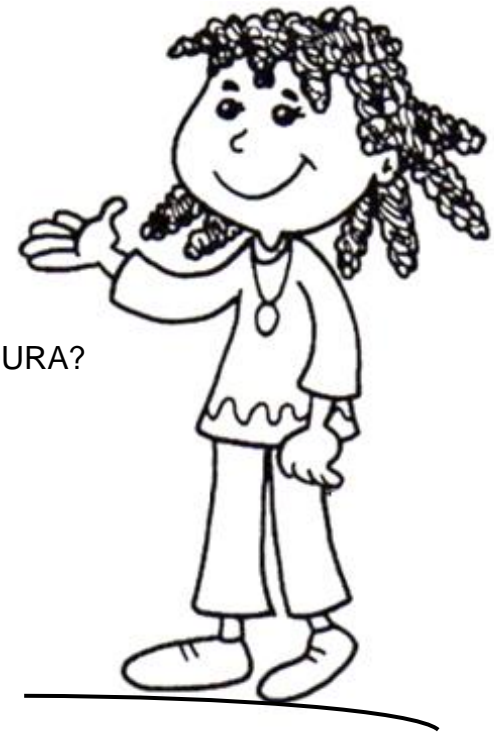

QUANTOS LÁPIS E APONTADORES JOANA TEM JUNTOS?

(A) 3.

(B) 4.

(C) 6.

(D) 9.

**6.** QUANTAS BORRACHAS JOANA TEM A MAIS QUE TESOURA?

(A) 3.

(B) 4.

(C) 6.

(D) 9.

PREFEITURA MUNICIPAL BOM JESUS DO ITABAPOANA

SME SECRETARIA MUNICIPAL DE EDUCAÇÃO

UNIDADE ESCOLAR:

PROFESSOR(A)

ANO DE ESCOLARIDADE: 1º ANO

DATA

NOME:

HOJE É? SEGUNDA TERÇA QUARTA QUINTA SEXTA

CÓDIGO BNCC: EF01LP05 / EF01LP07 / EF01LP20

# LÍNGUA PORTUGUESA

ESCUTE O TEXTO ABAIXO QUE SUA PROFESSORA IRÁ LER:

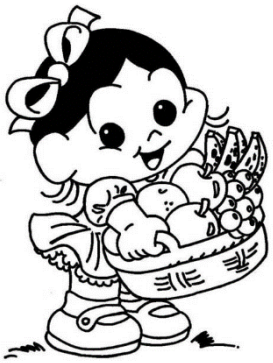

**MANGA, MAÇÃ E MELÃO,**

**FRUTAS FAZEM BEM AO CORAÇÃO!**

**DOCES, FRESCAS, QUE SABOR,**

**COMER FRUTAS É UM SHOW DE COR!!**

**1.** PINTE O QUADRINHO CORRESPONDENTE À PRIMEIRA LETRA DO NOME DE CADA FRUTA:

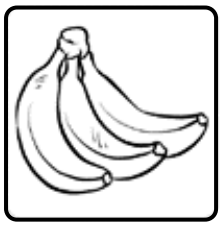

B T P

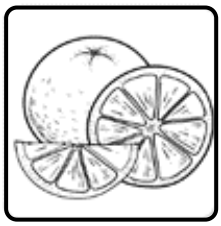

R C L

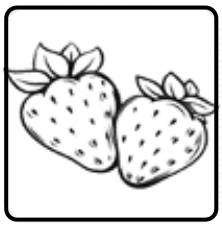

L N M

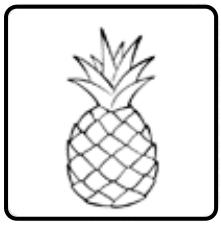

B A D

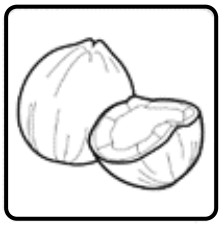

G O C

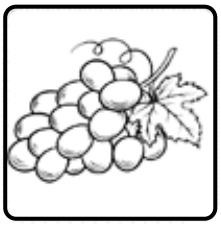

U W V

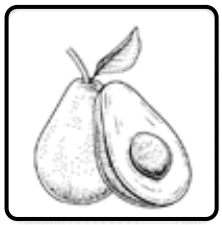

B A H

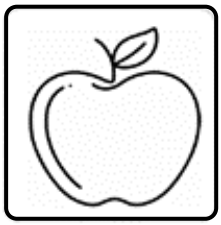

W M N

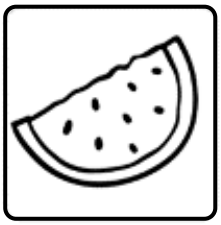

M N V

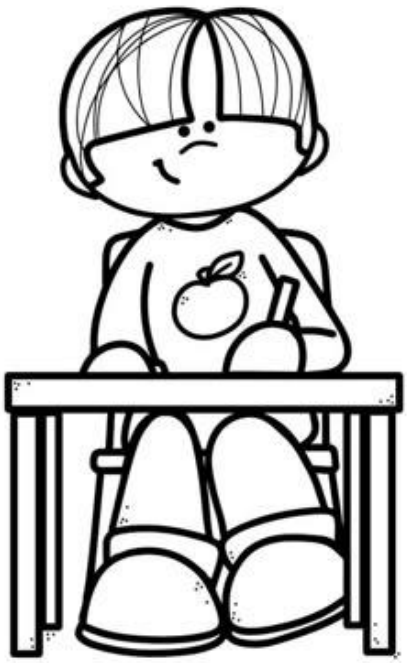

**2.**

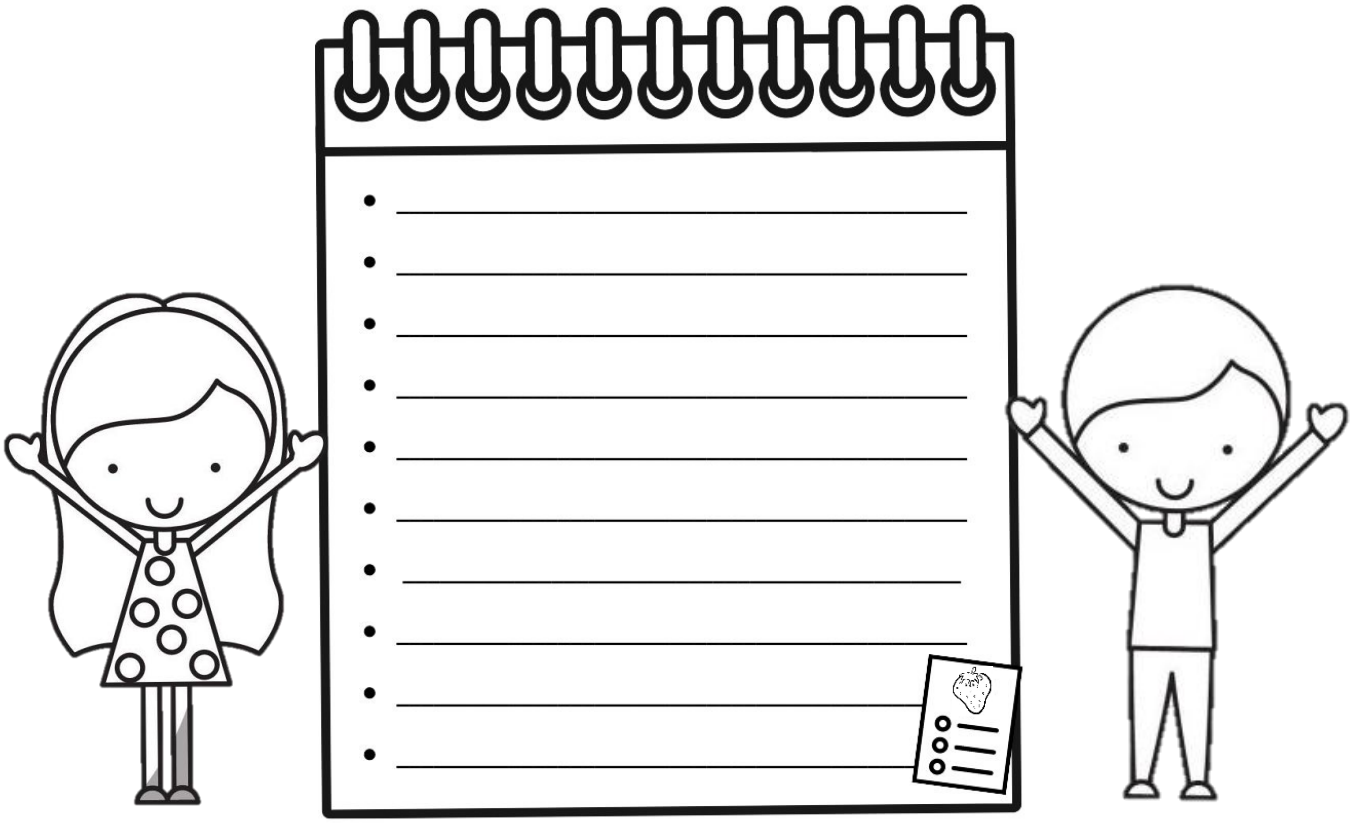

COM A AJUDA DA PROFESSORA, ESCREVA UMA LISTA COM O NOME DAS FRUTAS QUE A TURMA MAIS GOSTA:

**3.**

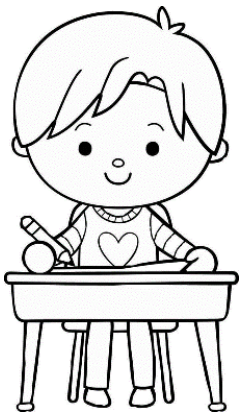

COMPLETE O NOME DAS FRUTAS COM AS VOGAIS QUE FALTAM:

| | | | | | | | | | | | |
|---|---|---|---|---|---|---|---|---|---|---|---|
| C | | J | | M | | Ç | | C | | C | |

| | | | | | | | | | | | |
|---|---|---|---|---|---|---|---|---|---|---|---|
| B | | N | | N | | G | | | | B | |

PREFEITURA MUNICIPAL BOM JESUS DO ITABAPOANA

SME SECRETARIA MUNICIPAL DE EDUCAÇÃO

UNIDADE ESCOLAR:

PROFESSOR(A)

ANO DE ESCOLARIDADE: 1º ANO

DATA

NOME:

HOJE É? SEGUNDA TERÇA QUARTA QUINTA SEXTA

CÓDIGO BNCC: EF01MA01 / EF01MA04 / (EF01MA10

# MATEMÁTICA

**1.**

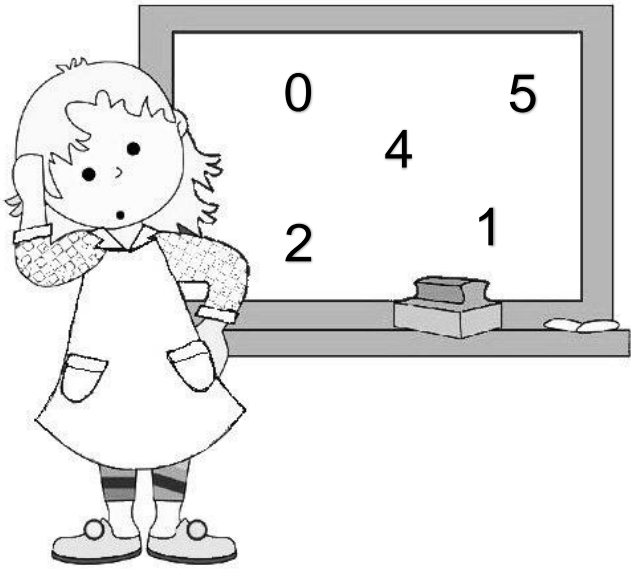

EM UM QUADRO, ANA ESCREVEU NÚMEROS DE 0 A 5.

QUAL NÚMERO ANA ESQUECEU DE ESCREVER NO QUADRO?

(A) 1.

(B) 3.

(C) 5.

(D) 6

**2.** ESCREVA OS NÚMEROS QUE FALTAM NA SEQUÊNCIA ABAIXO:

| | | | | | | | | | | |
|---|---|---|---|---|---|---|---|---|---|---|
| **0** | **1** | | **3** | | | **6** | | **8** | | **10** |

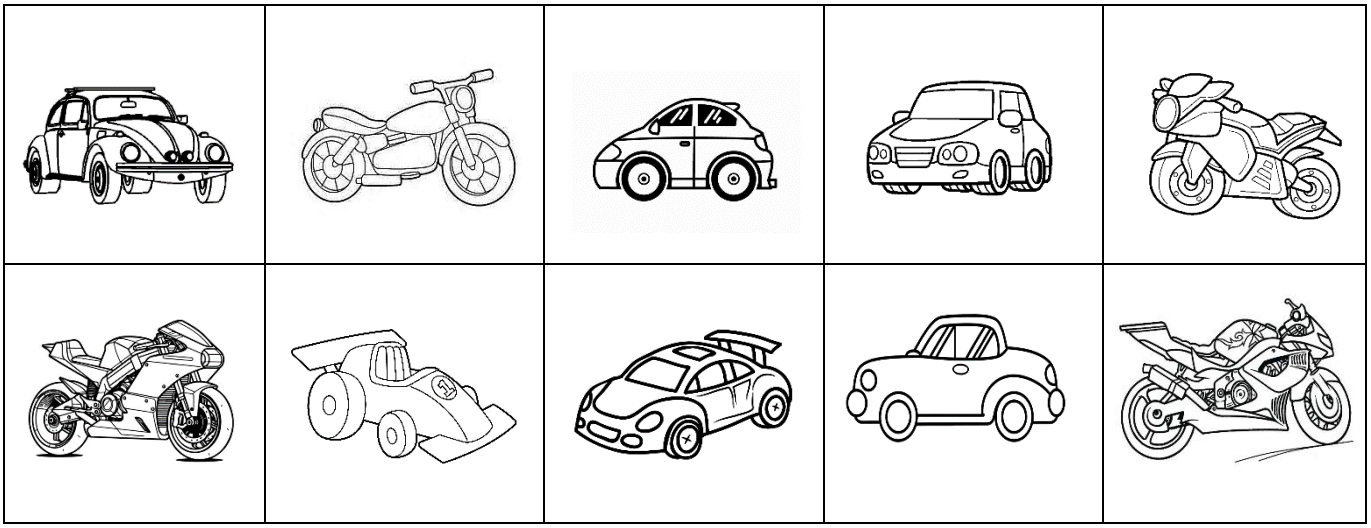

VEJA OS BRINQUEDOS ABAIXO E RESPONDA ÀS QUESTÕES 3 A 5:

**3.** QUANTOS CARRINHOS TEM?

(A) 1.

(B) 3.

(C) 5.

(D) 6.

**4.** QUANTAS MOTOS TEM?

(A) 1.

(B) 3.

(C) 4.

(D) 6.

**5.** QUANTOS CARRINHOS TEM A MAIS QUE MOTOS?

(A) 1.

(B) 2.

(C) 4.

(D) 6.

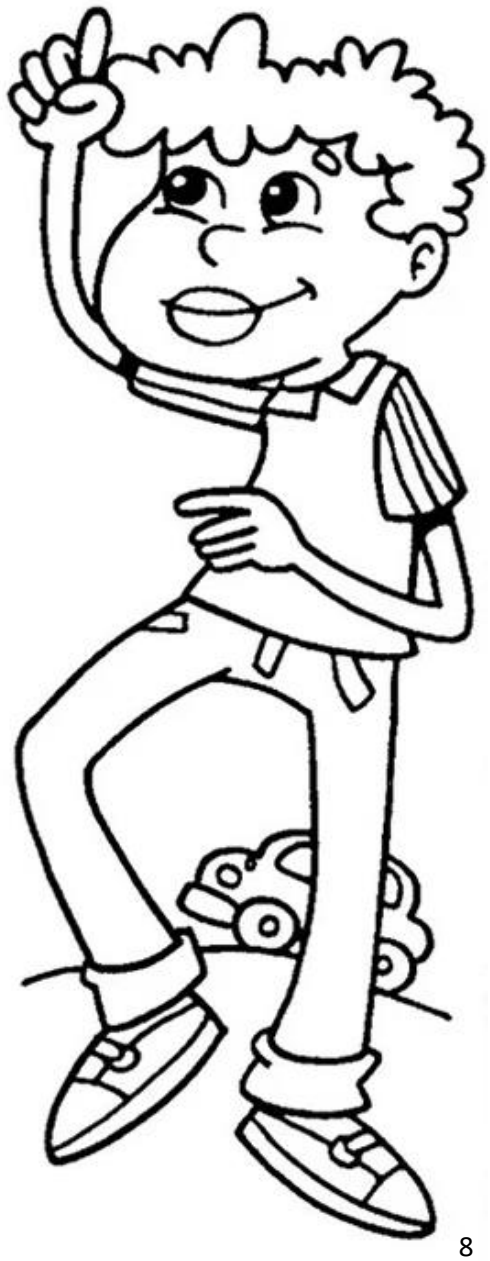